ДӘРІС КЕШЕНІ

Пән: «Инженерлік – экономикалық есептеудегі есептеу техникасы»

Пән коды: IEEET 3205

ББББ: 5В074800 Фармацевтикалық өндіріс технологиясы

Оқу сағатының көлемі/(кредит): 120 сағат (4 кредит)

Оқытылатын курс пен семестр: 3курс, 5 семестр

Дәріс көлемі: 10 сағат

Шымкент 2023 ж.

Дәріс кешені «Фармацевттік өндірістің технологиясы» пәнінің жұмыс бағдарламасына (силлабус)сәйкес әзірленген және кафедра мәжілісінде талқыланды.

Хаттама №12 «11» маусыр 2023 ж.

Каф. Меңгерушісі, к.т.н. доцент Г.Э. Орымбетова

1. Тақырыбы 1: AIDA64 (Everest) бағдарлама көмегімен дербес компьютердің архитектурасын зерттеу

2. Мақсаты: AIDA64 (Everest) бағдарламалық утилита арқылы дербес компьютердің (ДК) архитектурасын зерттеу, ДК негізгі құрылғыларымен танысу, ДК құрылғылардың негізгі сипаттамаларымен танысу

3. Дәріс тезистері

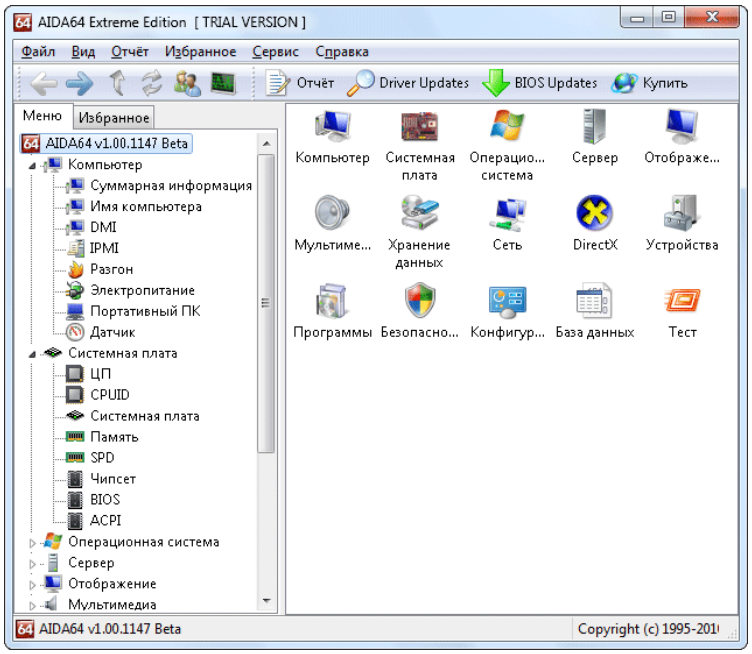

AIDA64 (Everest) — компьютердің аппараттық және бағдарламалық концигурациясы туралы ақпаратты көруге арналған бағдарлама. Бағдарлама конфигурациясын талдап, құрылғылардағы орнатылған – процессор, жүйелік плата, бейнекартасы, аудиокартасы, жад модульдері және т.б. туралы толық ақпаратты береді, сонымен бірге олардың сипаттамаларын, жұмыс істеу ережелерін, қолдайтын бұйрықтар жиынтығын, орнатылған бағдарламалық қамтамасыз етілуін, өнімділігін, операциялық жүйенің конфигурациясын және орнатылған драйверлерін ұсынады.

Тәжірибелік жұмысты орындау үшін AIDA64 бағдарламаның демонстрациялық нұсқасы жеткілікті.

Сурет 1 - Aida64 утилитаның графикалық интерфейсы

Бағдарламада жеткілікті кеңейтілген тестер жиналған:

- **жадтан оқу** (чтение из памяти) — процессорға жедел жадтан деректерді тарату жылдамдығы тесттен өткізіледі;
- **жадқа жазу**;
- **жадта көшірме жасау** (копирование в памяти) — процессордың кэші арқылы жадтың бір ұйяшықтарынан басқаларға деректерді тарату жылдамдығы тесттен өткізіледі;
- **жадтың кешігуі** (задержка памяти) — жедел жадтан деректерді процессормен оқудың орташа уақыты тесттен өткізіледі ;
- **CPU Queen** — "Задачи с ферзями" классикалық есептерді шешу барысында бүтін сандармен процессордың жасайтын операцияларының өнімділігі тесттен өткізіледі;
- **CPU PhotoWorxx** — бүтін сандармен көбейту, арифметикалық операциялардың блок өнімділігі және RGB бейнелермен стандарттық операцияларды қатар орнытау кезіндегі жадтын жүйесі тесттен өткізіледі;
- **CPU ZLib** — ZLib кеңтаралған ашық кітапхана негізінде ZIP форматтағы архивтерді жасау барысында жадтын жүйесі және процессордың өнімділігі тесттен өткізіледі. Бүтінсандардық операциялар қолданылады;
- **CPU AES** — AES криптоалгоритм негізінде шифрлауды орындағандағы процессордың жылдамдығы тесттен өткізіледі. Бұл кезде VIA C3 және C7 процессорларды шифрлаудың төменгі деңгейлік бұйрықтары қолданылады, сонда олар өнімділігі бойынша Intel және AMD көпядролық процессорлардан асады;
- **FPU Julia** — айнымалы үтірмен орындайтын операцияларды процессорлардың блог өнімділігі тесттен өткізіледі, есептер 32-разрядтық дәлдікпен жүргізіледі. Жюлиа фракталдың бірнеше фрагменттерін модельдейді. Мүмкіндік болған жағдайда MMX, SSE және 3DNow нұсқаулар қолданылады;
- **FPU Mandel** — айнымалы үтірмен орындайтын операцияларды процессорлардың блог өнімділігі тесттен өткізіледі, есептер 64-разрядтық дәлдікпен жүргізіледі. Мандельброта фракталдың бірнеше фрагменттерін модельдейді. Мүмкіндік болған жағдайда SSE нұсқаумен қолданылады;
- **FPU SinJulia** — FPU Julia күрдетілген тест нұсқасы. усложненный вариант теста. Айнымалы үтірмен орындайтын операцияларды процессорлардың блог өнімділігі тесттен өткізіледі, есептер 80-разрядтық дәлдікпен жүргізіледі. Тригонометриялық және көрсеткіш функцияларды есептеу кезінде x87 нұсқаны қолдана алалады.

1 Компьютердің қосынды ақпаратымен (суммарной информацией) танысу

Бұл үшін мәзірдің сол жағында ашылған тізбекте "Компьютер" келесі пункті "Суммарная информация" таңдау қажет, кейнен оң жақтағы терезеде зерттелетін компьютердің негізгі параметрлердің тізімі шығады. Көшіріп алыңыз:

- компьютердің түрі (тип компьютера);
- операциялық жүйенің түрі (тип операционной системы);
- компьютердің аты (имя компьютера);
- пайдаланушының аты (имя пользователя);
- орталық процессордың түрі (тип центрального процессора (ЦП));
- жүйелік платаның түрі (тип системной платы);
- жүйелік плата чипсеттің түрі (тип чипсета системной платы);
- жедел жадтың түрі және саны (количество и тип оперативной (системной) памяти);
- бейнеадаптердің түрі (тип видеоадаптера);
- монитор түрі (тип монитора);
- дискалық тасымалдаушының көлемі және түрі (тип и объем дискового накопителя (жесткого диска - ЖД));
- зерттелетін ДК бар басқа енгізу – шығару құрылғыларын ата (перечислить другие устройства ввода-вывода, имеющиеся на исследуемом ПК).

Қорытынды жасаңыз және ОЖ Windows ортада осы функцияларды ұсынатын бұйрықтарды жазып алыңыз.

2 Зерттелетін компьютердің орталық процессормен танысу

Бұл үшін мәзірдің сол жағында ашылған тізбекте "Системная плата" келесі пункті "ЦП" таңдау қажет, кейнен оң жақтағы терезеде зерттелетін компьютердің орталық процессордың (ОП) негізгі параметрлердің тізімі шығады:

- ОП түрі (тип ЦП);
- процессордың аты (название процессора (псевдоним) ЦП);
- ядролардың саны (количество ядер);
- степпинг ЦП;
- нұсқаулардың жиынтығы (наборы инструкций);
- бастапқы жиілік (исходная частота);
- ОП кэш жадтың сипаттамалары мен көлемі (размер и характеристики кэш-памяти ЦП);
- ОП физикалық параметрлері (физические параметры ЦП).

Процессордың реалды жиілігі туралы ақпаратты алу үшін "Компьютер" тізімде "Разгон" пунктті таңдап алу қажет. Бұл пунктте реалды масштаб уақытта процессордың ағымды жиілігі көрсетіледі. Бастапқы мен ағымдағы жиіліктердің мәндерін салыстыр, нәтижелерін шығар.

3 ДК аналық тақтасымен танысу

Бұл үшін мәзірдің сол жағында ашылған тізбекте "Системная плата" келесі пункті " Системная плата " таңдау қажет, кейнен оң жақтағы терезеде зерттелетін компьютердің аналық тақтаның негізгі параметрлердің тізімі шығады. Көшіріп алыңыз:

- аналық тақтаның және жасаушы фирманың атауы;
- жүйелік шиналардың қасиеттері (FSB, HT, QPB);
- жад шинасының қасиеттері;
- чипсет атауы;
- жүйелік тақта туралы физикалық ақпарат.

4 Жедел жадтың модульдерінің қасиеттерімен танысу

Бұл үшін мәзірдің сол жағында ашылған тізбекте "Системная плата" келесі пункті " SPD " таңдау қажет. Әртүрлі жиіліктер үшін жедел жадтың модульдерінің қасиеттерін, жадтың негізгі таймингилерін көшіріп алыңыз. Егер жадтың әртүрлі модульдері орнатылса, онда параметрлерді әрқайсына жазып алу қажет. Қорытынды жасаңыз.

5 Аналық тақтаның чипсетімен танысу

Бұл үшін мәзірдің сол жағында ашылған тізбекте "Системная плата" келесі пункті " Чипсет " таңдау қажет.

5.1 Чипсеттің "северный мост" қасиеттерімен танысу. Бұл үшін мәзірдің жоғарғы жағында " северный мост " пункті таңдап алу қажет. "Северный мост"-қа енгізілген контролерлерді атап шығыңыз. Көшіріп алыңыз:

- "северный мост" атауы;
- жүйелік шинаны қолдайтын жылдамдықтар (FSB, HT, QPB);
- жедел жадты қолдайтын түрлер;
- жадтың контроллер түрі;
- жедел жадтың максималды көлемі;
- жадтың негізгі таймингилер (CR, tRAS, tRP, tRCD, CL, tREF).

Алдындағы пункте алынған жедел жадтың сипаттамаларын салыстырыңыз. Қорытынды жасаңыз.

5.2 Чипсеттің " южны й мост" қасиеттерімен танысу.

Бұл үшін мәзірдің жоғарғы жағында " южный мост " пункті таңдап алу қажет. "Южный мост"-қа енгізілген құрылғыларды атап шығыңыз. Қорытынды жасаңыз.

6 Дербес компьютердің тұрақты есте сақтау құрылғының деректерді сақтау жүйесімен танысу

Бұл үшін мәзірдің сол жағында ашылған тізбекте " Хранение данных" келесі пункті "Хранение данных Windows" таңдау қажет, кейнен терезенің оң жағында зерттелетін компьютердің тұрақты есте сақтау құрылғының тізімі шығады. Жұмыста қатты дисктің және оптикалық DVD жинақтаушының параметрлерін қарап шығып, олардың негізгі сипаттамаларын көшіріп алыңыз:

- қатты дисктің атауы;
- өнімділігі;
- сиымдылығы;
- жылдамдылығы;
- қосылу интерфейсы;
- физикалық параметрлері:
  - форм-фактор (көлемі дюймен);
  - пластиналардың саны (дисктердің);
  - салмағы;
  - айналу жылдамдығы.

Қорытынды жасаңыз.

7 Платадағы енгізу – шығару порттарымен танысу

Бұл үшін "Компьютер" тараудан " DMI" пунктті таңдап алыңыз. Бұл пунктте "Системные разъемы" тараудан аналық тақтада орнатылған разьемдарды көшіріп алыңыз. "Разъемы портов" тараудан сыртқы енгізу – шығару құрылғыларды қосуға арналған разьемдарды көшіріп алыңыз, әрқайсына порт түрін көрсетіңіз.

8 Жедел жадтың жылдамдығын тесттен жүргізу

Бұл үшін "Тест" тарауға өтіп, керекті пункттерді таңдаңыз. Тестті бастау алдында "Обновить" батырмасын басыңыз, немесе перне тақтадағы "F5" батырманы. Жедел жадтың келесі тесттерін жүргізіңіз:

- жадтан оқу (чтение из памяти) — процессорға жедел жадтан деректерді тарату жылдамдығы тесттен өткізіледі;
- жадқа жазу (запись в память);
- жадқа көшірме жасау (копирование в памяти) — процессордың кэші арқылы жадтың бір ұйяшықтарынан басқаларға деректерді тарату жылдамдығы тесттен өткізіледі;
- жадтың кешігуі (задержка памяти) — жедел жадтан деректерді процессормен оқудың орташа уақыты тесттен өткізіледі.

Тестілеу нәтижесін жазып алыңыз. Зерттелетін жүйенің өнімділігін эталондық жүйелердің өнімділігімен салыстырыңыз. Өнімділігі жағынан жақын жүйелерді көшіріп алыңыз. Қорытынды жасаңыз.

9 Жоғарыдағы пукттердің нәтижелері бойынша ДК құрылымдық сұлбасын тұрғызыңыз

Сұлбада ДКге кіретін барлық құрылғыларды көрсету қажет және олардың атаулары мен негізгі параметрлерін.

4.Иллюстрациялық материал: AIDA64 (Everest) бағдарлама көмегімен дербес компьютердің архитектурасын зерттеу тақырыбына презентациялық жұмыс

5.Әдебиет:

негізгі:

1. Угринович Н.Д. Информатика и информационные технологии: Учебник для ВТУЗов – М.: Лаборатория Базовых Знаний, 2002.

қосымша:

2. Угринович Н.Д. Преподавание курса «Информатика и ИКТ»: Методическое пособие. – М.: Лаборатория Базовых Знаний, 2002.
3. Кутугина Е.С., Тутубалин Д.К. Информационные технологии: Учеб. пособие. – Томск, 2005.

5.Бақылау (сұрақтар, тесттер, тапсырмалар және т.б.)

1 ЭЕМ тұрғызудың негізгі принциптері, Дж. фон Нейман құрылымы.
2 ДК құрылымдық сұлбасын салып, олардың барлық компоненттердің қызметін түсіндіріңіз.
3 Орталық процессор, негізгі сипаттамалары.
4 Жад жүйесі. Құрамы мен қызметі.
5 Жүйелік магистраль. Анықтамалар, қызметі, параметрлері.
6 ДК негізгі ішкі шиналары.
7 "Северный мост". Құрамы мен қызметі.
8 "Южный мост". Құрамы мен қызметі.
9 ДК енгізу – шығару құрылғысы.
10 ДК өнімділігіне әсер ететін факторлар.
11 Қай құрылғылар қай порттарға қосылады?

1.Тақырып 2: Операциялық жүйені іске қосу және инициализациялау. Процестерді басқару

2.Мақсаты: операциялық жүйені практикада іске қосуды, орнатуды, инициализациялауды үйрену. Процестерді басқару бойынша түсіндірме ақпарат алу

3.Дәріс тезистері

Windows-ті орнату үшін

Алдымен дискті бөлу және форматтау керек.

Егер осыған дейін Linux орнатылған болса, онда бастапқы жазбаны қалпына келтіру үшін “fdisk /mbr” командасын орындау керек.

Ол үшін төмендегі бағдарламалар мен командаларды қолдану керек.

- Fdisk – дискті бөлу
- Formst – дискті форматтау
- Cd – керекті каталогқа өту
- Disk: - дискті таңдау

Winnt.exe – Windows-ті орнатуды бастау

Linux-ті орнату үшін
Ең бастысы ешнәрсені жіберіп алмау үшін жақсылап оқу керек.

1-тапсырма
Linux операциялық жүйесін орнату. Келесі параметрлермен:
- дискті бөліктерге бөлу (алдыңғы екі FAT және NTFS параметрлерін жоймаңыз!!!)
Swap – 150Mb
/boot – 100Mb (EXT2 файлдық жүйесі)
/ - 2Gb (EXT3 файлдық жүйесі)
- KDE графикалық қабықшасын орнату
- Mc. Squid. Apache. Mysql пакеттерін орнату

2-тапсырма
Windows операциялық жүйесін орнату (smartdrv.exe-ні қосуды ұмытпау керек!!!)
- дискті бөліктерге бөлу (алдыңғы екі FAT және NTFS параметрлерін жоймаңыз!!!)
e – 1Gb (NTFS файлдық жүйесі)
f – 1Gb (FAT32 файлдық жүйесі)
j: - 1Gb (NTFS файлдық жүйесі)
Процестермен жұмыс істеуге арналған POSIX командасы (операциялық жүйелердің барлығында болу керек)

at – белгілі бір уақытта бағдарламаларды жібереді
crontab – тапсырмаларды жіберу уақыт кестесін сақтайтын файл
kill – PID процеске байланысты процестің орындалуын тоқтату
nice – процесті қосу алдында приоритетін беру
renice – жұмыстағы процестердің приоритеттерін өзгертеді
ps – жұмыстағы процестер туралы ақпарат шығарады
fg – фондық режимдегі процесті ауыстыру
bg - <Ctrl+Z> командасымен тоқтатылған фондық процестің орындалуын жалғастыру

Процестермен жұмыс істеуге арналған LINUX командалары
at – белгілі бір уақытта бағдарламаларды жібереді
atq – at командасы кезекке қойған тапсырма тізімін шығарады
atrm– at командасының кезегіндегі тапсырмаларды жою
/etc/crontab – тапсырмаларды жіберу уақыт кестесін сақтайтын файл
kill – PID процеске байланысты процестің орындалуын тоқтату
killall – процестің атына байланысты процестің орындалуын тоқтату
nice – процесті қосу алдында приоритетін беру
renice – жұмыстағы процестердің приоритеттерін өзгертеді
ps – жұмыстағы процестер туралы ақпарат шығарады
top – процесті фондық режимнен шығарады
bg - <Ctrl+Z> командасымен тоқтатылған фондық процестің орындалуын жалғастыру
ipcs – процестердің қарым-қатынасы (бөлінетін жады, хабарламаның семафорасы)

Толық ақпарат алу үшін help (мысалы ps – help) немеседокументацияны (мысалы man ps, шығу үшін q басу керек) қолдануға болады.

Фондық процесті жіберу былай атқарылады
ps – x &

Жүйені қосу барысында керекті процестер фондық режимге беріледі, оларды «демондар» деп атайды. Олар /etc/rc.d/init.d/ каталогында орналасқан.

Кейбір пернелер комбинациясы:
Ctrl+Z – тапсырманың орындалуын тоқтата тұру
Ctrl+C – тапсырманың орындалуын тоқтату

Канал арқылы процестерді байланыстыру.
ps –ax | more
ps –ax командасы жіберіледі және орындалуға жіберілетін more шығыс ағындық бағдарламасы беріледі.

Шығыс/кірісті бағыттау. Файлға шығыс ағындық жазбасы бар команданы жіберу.
ps –ax > test.txt
ps –ax > test.txt – файлдың соңына қосу
Командалар тобы
command-1:command-2:command-3
{command-1:command-2} > test.txt

Процестермен жұмыс істеуге арналған Windows командалары
Процесстер туралы толық ақпаратты Есептер диспетчері арқылы алуға болады.

at – берілген уақытта бағдарламаны іске қосу
schtasks – кесте бойынша командалардың орындалуын қадағалайды
start – жеке терезеде нақты бір бағдарламаны немесе команданы іске қосады
taskkill – процессті аяқтайды
tasklist – жұмыс істеп тұрған процесстер туралы ақпарат береді.

Нақты ақпарат алу үшін Анықтама және қолдау орталығының көмегімен немесе help командасын қолдаунуымызға болады (мысалы: help at)

command.com – MS-DOS командалық қабығын іске қосу
cmd.exe – Windows командалық қабығын іске қосу

4. Иллюстрациялық материал: Операциялық жүйені іске қосу және инициализациялау. Процестерді басқару тақырыбына презентациялық жұмыс

5. Әдебиет:

негізгі:

1. Таненбаум Э. Современные операционные системы.2-е изд. Пер. с англ. СПб.: Питер, 2007.
2. Бек Л. Введение в системное программирование. Пер. с англ. – М.: Мир., 1988
3. Гордеев А.В., Молчанов А.Ю. Системное программное обеспечение. – СПб.: Питер, 2001

қосымша:

4. Дейтл Г. Введение в операционные системы. В 2-х томах. Пер. с англ. – М.: Мир., 1987
5. Концептуальное моделирование информационных систем. / под ред. В.В.Фильчакова. – СПб: СПВУРЭ ПВО, 1998
6. Клочко В.И. Теория вычислительных процессов и структур. Учебное пособие – Краснодар: Изд. КубГТУ, 1999
7. Операционные системы – от PC до PS/2/ Ж.Фодор, Д.Бонифас, Ж.Танги. Пер. с франц. – М.: Мир., 1992

6. Бақылау (сұрақтар, тесттер, тапсырмалар және т.б.)

1. fdisk, format, cd, disk, winnt.exe бұйрықтардың қызметі;
2. ОЖ Windows артықшылықтары мен кемшілігі;
3. ОЖ Linux артықшылықтары мен кемшілігі;
4. ОЖ түрлері;
5. MS DOS артықшылықтары мен кемшілігі.

1. Тақырып 3: Кәсіпорынның потенциалын тиімді қолдану үшін инвестицияларды үлестіру

2. Мақсаты: Кәсіпорынның потенциалын тиімді қолдану үшін инвестицияларды үлестіру есептерін шешу кезінде динамикалық бағдарламалау әдісті пайдалануға үйрену

3. Дәріс тезистері

Ресурстарды ұтымды бөлу

Мысалы бірнеше ресурстардың саны x бар дейік, оларды n әр түрлі кәсіпорындардың, объектілердің, жұмыстардың арасында бөліп, таңдалған бөлу тәсілінен максималдық жиынтық тиімділікті алу қажет.

Белгі енгіземіз: x_i= i-ші кәсіпорынға бөлінген ресурстардың саны, i=$\overline{1,n}$; $g_i(x_i)$ — i-ші кәсіпорыннан алынған xi ресурсті қолдануынан табыстың өлшемі, демек ол пайдалылық функциясы; $f_k(x)$ — ең үлкен табыс, оны бірінші әр түрлі k кәсіпорындардан x ресурстарын қолдану барысында алуға болады.

Тұжырымдалған міндеті математикалық түрде жазуға болады:

$$f_n(x) = \max \sum_{i=1}^{n} g_i(x_i)$$

шектеулермен :

$$\sum_{i=1}^{n} x_i = x,$$

$$x_i \geq 0,\ i = \overline{1,n}$$

Есепті шығару үшін рекуренттік функцияны $f_k(x)$ және $f_{k-1}(x)$ байланыстыратын алу қажет. k әдісімен ($0 \leq x_k \leq x$) пайдаланылатын x_k арқылы ресурстардың саның белгілейміз, онда (k-1) әдістер үшін ($x - x_k$) тең ресурстардың шамасы қалады. Бірінші k-1 әдістердің ($x - x_k$) ресурстарын қолдану кезіндегі шыққан максималды пайда тең болады: $f_{k-1}(x - x_k)$. $f_{k-1}(x - x_k)$

Бірінші k-1 және k әдістерден қосынды максималды пайданы алу үшін, x_k таңдағанда келесі арақатынасы орындалу қажет

$$f_1(x) = g_1(x),$$
$$f_k(x) = \max\{g_k(x_k) + f_{k-1}(x - x_k)\}, \qquad k = \overline{2,n}.$$

Кәсіпорындардың арасындағы капиталсалымдырын таралу бойынша нақты міндетті қарап шығамыз.

Фирманың директорлар кеңесі фирмаға жататын төрт кәсіпорындарда біркелкі өнімнің шығарылымын үлкетю үшін, өндірістік қуаттарын көбейту туралы ұсынысты қарастырады. Директорлардың кеңесі өндірісті кеңейту үшін 120 миллион көлемде 20 миллион теңге дискреттігімен ақша бөледі. Кәсіпорындарда өнім шығарудың өсуі бөлінген ақшаға байланысты, оның мәндері кәсіпорындарымен ұсынылған және 4.1 кестеде көрсетілген.

Өнім шығарудың максималдық өсуін қамтамасыз ететін кәсіпорындардың арасында қаражатты үлестіруді табу, және де бір кәсіпорынға бір инвестициядан аспауы керек:

Кесте 4.1

Бөлінетін қаражаттар,млн. теңге	Өнімнің шығару өсімі, млн. теңге			
	Кәсіпорын-1	Кәсіпорын -2	Кәсіпорын -3	Кәсіпорын -4
20	8	10	12	11
40	16	20	21	23
60	25	28	27	30
80	36	40	38	37
100	44	48	50	51
120	62	62	63	63

Шешім. Кәсіпорындардың санына байланысты есеп шешімін төрт кезеңге бөлеміз, осы кәсіпорындарда инвестициялар орындалуы болжамдалады.

Рекурренттік арақатынастарының түрі № 1 кәсіпорын үшін:

$$f_1(x) = g_1(x_1)$$

қалған кәсіпорындар үшін

$$f_k(x) = \max\{g_k(x_k) + f_{k-1}(x - x_{\hat{e}})\}, \quad k = \overline{2,n}.$$

Шешімін рекурренттік арақатынастарына байланысты төрт кезеңнен тұрғызамыз.

1-ші кезең. Инвестицияларды тек бірінші кәсіпорынға бөлеміз. Сонда

$$f_1(20) = 8, \quad f_1(40) = 16, \quad f_1(60) = 25, \quad f_1(80) = 36, \quad f_1(100) = 44, \quad f_1(120) = 62$$

2-ші кезең. Инвестицияларды бірінші және екінші кәсіпорындарға бөлеміз. 2-ші кезең үшін рекурренттік арақатынастың түрі болады

$$f_2(x) = \max(g_2(x_2) + f_1(x - x_2)).$$

Сонда x=20 кезінде $f_2(20)$ =max(8+0,0+10)= max (8,10)=10,

x=40 $f_2(40) =$ max(16,8+10,20)= max(16,18,20)=20,

x=60 $f_2(60) =$ max(25,16+10,8+20,28)= max(25,26,28,28)=28,

x=80 $f_2(80) =$ max(36,25+10,16+20,8+28,40)= max(36,35,36,36,40)=40,

x=100 $f_2(100) =$ max(44,36+10,25+20,16+28,8+40,48)= max(44,46,45,44,48,48)=48,

x=120 $f_2(120) =$ max(62,44+10,36+20,25+28,16+40,8+48,62)=max(62,54,56,53,56,56,62)=62.

3-ші кезең. 2-ші кезеңді және үшінші кәсіпорынды қаржылаймыз. Есептерді келесі формулалар арқылы жүргіземіз

$$f_3(x) = \max(\ g_3(x_3) + f_2(x - x_3))$$

сонда x=20 $f_3(20) = \max(\ 10{,}12) = 12,$

x=40 $f_3(40) = \max(\ 20{,}10 + 12{,}21) = \max(\ 20{,}22{,}21) = 22,$

x=60 $f_3(60) = \max(\ 28{,}20 + 12{,}10 + 21{,}27) = 32,$

x=80 $f_3(80) = \max(\ 40{,}28 + 12{,}20 + 21{,}10 + 27{,}38) = 41,$

x=100 $f_3(100) = \max(\ 48{,}40 + 12{,}28 + 21{,}20 + 27{,}10 + 38{,}50) = 52.$

x=120 $f_3(120) = \max(\ 62{,}48 + 12{,}40 + 21{,}28 + 27{,}20 + 38{,}10 + 50{,}63) = 63.$

4-ші кезең. 120 млн теңге көлеміндегі инвестицияларды 3-ші кезең және төртінші кәсіпорын арасында бөлеміз.

Егер x=120 $f_4(120) = \max(\ 63{,}52 + 11{,}41 + 23{,}32 + 30{,}22 + 37{,}12 + 51{,}63) = 64.$

1-ші кезеңнен 4-ге дейін басқару шарттары алынған. 4-ші кезеңнен 1-не оралайық.

Өнім шығарудың максималдық өсуі 64 миллион теңгеге төртінші кезеңде 41+23 сияқты алынған, демек 23 миллион теңге төртінші кәсіпорынға бөлінген 41 миллион теңгеге сәйкес (1 кестені қара). 3 кезеңге сәкес 41 миллион теңге 20 + 21 деп алынған, яғни үшінші кәсіпорынға 40 миллион теңге бөлінгеніне сәйкес. 2-ші кезеңге сәйкес 20 миллион теңге екінші кәсіпорынға 40 миллион теңге бөлінгенде алынған.

Қорытынды: Қорыта келгенде, 120 миллион теңге көлемдегі инвестицияларды екінші, үшінші және төртінші кәсіпорындар арасында әрқайсына 40 миллион теңге бойынша бөлген тиімді, сонда өнім өсуі максималды болып 64 миллион теңгеге жетеді.

4.Иллюстрациялық материал: Кәсіпорынның потенциалын тиімді қолдану үшін инвестицияларды үлестіру тақырыбына презентациялық жұмыс

5.Әдебиет:

негізгі:

1. Бралиева Н.Б., Байбулекова Л.А., Тилегенов А.И. Основы информационного менеджмента. - Учебное пособие. Алматы: Экономика, 1998г.
2. Годин В.В. Управление информационными ресурсами. М.: Инфра - М, 1999г.
3. Информационные системы в экономике. - Учебное пособие под ред. Дика В.В. - М.: Финансы и статистика 1996г.

қосымша:

4. Введение в информационный бизнес. под ред. В.П. Тихомирова и А.В. Хорошилова. – М.: Финансы и статистика, 1996.
5. Костров, А.В. Основы информационного менеджмента: Учебное пособие. – М.: Финансы и статистика, 2001.
6. Введение в информационный бизнес/Под ред. В.П. Тихомирова и А.В. Хорошилова. – М.: Финансы и статистика, 2000.
7. Цисарь И.Ф., Нейман В.Г. Компьютерное моделирование экономики. - М.: Диалог - МИФИ, 2002. - 304 с.
8. Карлберг К. Бизнес - анализ с помощью Excel. - М.: Вильямс, 2001г.

6.Бақылау (сұрақтар, тесттер, тапсырмалар және т.б.)

Тапсырма

Фирманың директорлар кеңесі фирмаға жататын төрт кәсіпорындарда біркелкі өнімнің шығарылымын үлкетю үшін өндірістік қуаттарын көбейту ұсыныстарды қарастырады.

Директорлардың кеңесі өндірісті модернизациялау үшін 250 миллион көлемде 50 миллион теңге дискреттігімен ақша бөледі. Кәсіпорындарда өнім шығарудың өсуі бөлінген ақшаға байланысты, оның мәндері кәсіпорындарымен ұсынылған және 4.2 кестеде көрсетілген.

Өнім шығарудың максималдық өсуін қамтамасыз ететін кәсіпорындардың арасында қаражатты үлестіруді табу, және де бір кәсіпорынға бір инвестициядан аспауы керек:

Кесте 4.2

Инвестициялар, млн.те4ге	Өнімнің шығару өсімі, млн. теңге			
	Кәсіпорын-1	Кәсіпорын -2	Кәсіпорын -3	Кәсіпорын -4
50	a_{11}	a_{12}	a_{13}	a_{14}
100	a_{21}	a_{22}	a_{23}	a_{24}
150	a_{31}	a_{32}	a_{33}	a_{34}
200	a_{41}	a_{42}	a_{43}	a_{44}
250	a_{51}	a_{52}	a_{53}	a_{54}

Нұсқаның өз нөмеріңізді анықтаңыз. 4.2 кестеден өз нұсқаңызға тиісті есеп шартының коэффициенттерінің мәндерін таңдаңыз. Excel, Mathcad и Delphi қолданып, есепті шешіңіз және қорытындыларды шығарыңыз.

Кесте 4.2. Коэффициенттердің мәндері

	1	2	3	4	5	6	7	8	9	10
a_{11}	5	8	11	10	12	21	22	23	25	15
a_{12}	7	10	12	9	13	20	23	24	26	12
a_{13}	6	7	10	7	11	22	24	25	27	17
a_{14}	4	10	11	8	11	23	21	22	28	13
a_{21}	9	13	16	15	17	30	31	32	34	32
a_{22}	10	12	15	16	15	28	30	31	33	30
a_{23}	8	14	17	13	16	31	32	33	35	33
a_{24}	11	13	14	14	18	29	29	30	35	31
a_{31}	21	22	23	24	23	42	43	44	46	39
a_{32}	20	21	24	22	25	41	41	43	46	38
a_{33}	21	22	22	20	21	40	42	42	45	40
a_{34}	19	23	25	21	22	41	40	41	44	37
a_{41}	33	31	32	33	34	51	52	53	57	46
a_{42}	34	38	31	34	33	52	53	52	58	45
a_{43}	32	29	32	31	35	53	51	54	56	47
a_{44}	35	30	30	32	34	50	53	55	55	44
a_{51}	38	39	38	40	42	62	63	70	78	52
a_{52}	39	40	39	39	41	63	64	72	77	54
a_{53}	40	38	40	41	43	61	65	71	79	60
a_{54}	41	41	38	40	44	64	66	73	80	63

1. Тақырып 4: Кәсіпорындарды құрылысқа және пайдалануға беру шығындарын минимизациялау. Көлік артерияларының және құбырларының құрылысына кеткен шығындарды табу

2. Мақсаты: Динамикалық бағдарламалау әдістерін кәсіпорындарды құрылысқа және пайдалануға беру шығындарын минимизациялау есептерін шығарғанда пайдалану

3. Дәріс тезистері

Өндірістік кәсіпорындарын ұтымды орналастыру бойынша есептерін минимизациялаудың критерийіне сәйкес ресурстарды бөлу есептеріне келтіруге болады, мұнда айнымалыларға қойылатын талап, ол бүтін сандарды қолдану.

Мысалы бір аумақта сұранысы бар өнімнің қажеттілігі берілген. Осы өнімді шығаратын кәсіпорындарды салуға арналған орындар белгілі. Мұндай кәсіпорындарды құрылысқа және пайдалануға беруге кеткен шығындар есептелген.

Кәсіпорындарды орналастырғанда олардың құрылысына және пайдалануға беруге кеткен шығындар минималды болуы тиісті. Белгілерді енгіземіз:

x — таралатын ресурстардың саны, қайсын n әртүрлі әдістермен пайдалануға болады;

x_i—ресурстардың саны, қайсын i-ші (i=$\overline{1,n}$) әдіс бойынша пайдаланады;

$g_i(x_i)$— шығындардың функциясы, ол мысалы, i-ші әдіс бойынша X_i ресурты пайдаланғандағы кәсіпорынның шығынның шамасы;

$\varphi_k(x)$ — ең кіші шығындар, оларды бірінші k әдістер бойынша x ресурстарды пайдаланғанда өткізу қажет.

Барлық әдістермен x ресурстарды өндіру барысында шығындардың жалпы мәнің минимизациялау қажет:

$$\varphi_n(x) = \min \sum_{i=1}^{n} g_i(x_i)$$

шектеулерде

$$\sum_{i=1}^{n} x_i = x,$$

$$x_i \geq 0, i = \overline{1,n}$$

X_i айнымалардың экономикалық мағынасы i-ші тармақта құрылыс үшін ұсынылатын кәсіпорындардың санын табуында. Есептеу ыңғайлы болу үшін бірдей қуаттағы кәсіпорындарын құрылысы жоспарланған деп санаймыз.

Ұтымды ресурстарды бөлу есебі келесіден тұрады: мысалы, n әр түрлі кәсіпорындардың объектілердің және жұмыстардың арасында x ресурстарды бөліп орналасатыруы таңдаған үлестірулердің тәсілінен максималды жиынтық тиімділікті беру керек.

Белгілерді енгіземіз: i-ші кәсіпорынға бөлінген ресурстардың саны $\left(i = \overline{1,n}\right);$

$g_i(x_i)$ – пайдалық функциясы, біздің мысалымызда ол і-ші кәсіпорынмен x_i ресурсты қолданып алынған пайданың шамасы;

$f_k(x)$ – ең үлкен пайда, оларды бірінші *k* әртүрлі кәсіпорындардан *x* ресурстарды пайдаланғанда алуға болады.

Тұжырымдалған есепті математикалық түрде жазуға болады:

$$f_n(x) = \max \sum_{i=1}^{n} g_i(x_i)$$

шектеулерде

$$\sum_{i=1}^{n} x_i = x,$$

$$x_i \geq 0,\ i = \overline{1,n}$$

Есепті шығару үшін рекуренттік функцияны $f_k(x)$ және $f_{k-1}(x)$ байланыстыратын алу қажет. k әдісімен ($0 \leq x_k \leq x$) пайдаланылатын x_k арқылы ресурстардың саның белгілейміз, онда (k-1) әдістер үшін ($x - x_k$) тең ресурстардың шамасы қалады. Бірінші k-1 әдістердің ($x - x_k$) ресурстарын қолдану кезіндегі шыққан максималды пайда тең болады: $f_{k-1}(x - x_k)$. $f_{k-1}(x - x_k)$

Бірінші k-1 және k әдістерден қосынды максималды пайданы алу үшін, x_k таңдағанда келесі арақатынасы орындалу қажет

$$f_1(x) = g_1(x),$$

$$f_k(x) = \max\{g_k(x_k) + f_{k-1}(x - x_k)\}, \qquad k = \overline{2,n}.$$

Кәсіпорындарды орналастыру бойынша нақты міндетті қарап шығамыз.

Кәсіпкер қаланың үш аудандарында сұранысы бар, ұннан пісірілген бұйымдарды шығаратын бірдей қуаттағы бес кәсіпорындарын салуға жоспарланады.

Кәсіпорындарды орналастырғанда, олардың құрылысына және пайдалануға беруге кеткен $g_i(x)$ қосынды шығындардың ең төменгі мәнің қамтамасыз ету қажет. 5.1 кестеде шығындардың функция мәндері келтірілген.

Кесте 5.1

Кәсіпорындардың құрылысына кеткен жиынтық шығындар

x	1	2	3	4	5
$g_1(x)$	11	18	35	51	76
$g_2(x)$	10	19	34	53	75
$g_3(x)$	9	20	36	54	74

$g_i(x)$ — миллион теңгедегі шығындардың функциясы, ол і-ші ауданда орналастырылатын кәсіпорындардың санына байланысты құрылысына және пайдалануға беруге кеткен шығындарды сипаттайды;

$\varphi_k(x)$ — миллион теңгедегі шығындардың ең кіші шамасы, оны бірінші k аудандарда кәсіпорындарды құрылысқа және пайдалануға кетіру керек.

Шешім. Есеп шешімін рекурренттік арақатынасты қолданып жүргіземіз:

бірінші аудан үшін

$$\varphi_1(x) = \min\ g_i(x_i) = g_1(x)$$

$$\varphi_k(x) = \min\{g_k(x_k) + \varphi_{k-1}(x - x_k)\},\ k = \overline{2,n}$$

Есеп алты кезеңмен шешіледі.

1 –ші кезең. Егер барлық кәсіпорындарды бір ауданда тұрғызсақ, онда x=5 кезінде минималды мүмкін шығындар болады 76 млн.теңге

$\varphi_1(1) = g_1(1) = 11$

$\varphi_1(2) = g_1(2) = 18$

$\varphi_1(3) = g_1(3) = 35$

$\varphi_1(4) = g_1(4) = 51$

$\varphi_1(5) = g_1(5) = 76$

2-ші кезең. Тек бірінші екі аудандарда кәсіпорындарды орналастырғанда оптималды стратегияны келесі формыла арқылы анықтаймыз:

$$\varphi_2(x) = \min\left\{g_2(x_2) + \varphi_1(x - x_2)\right\}$$

$\varphi_2(1)$ табамыз

$g_2(1) + \varphi_1(0) = 10 + 0 = 10$

$g_2(0) + \varphi_1(1) = 0 + 11 = 11$

$\varphi_2(1) = \min(10,11) = 10$

$\varphi_2(2)$ есептейміз

$g_2(2) + \varphi_1(0) = 19 + 0 = 19$

$g_2(1) + \varphi_1(1) = 10 + 11 = 21$

$g_2(0) + \varphi_1(2) = 0 + 18 = 18$

$\varphi_2(2) = \min(19,21,18) = 18$

$\varphi_2(3)$ анықтаймыз

$g_2(3) + \varphi_1(0) = 34 + 0 = 34$

$g_2(2) + \varphi_1(1) = 19 + 11 = 30$

$g_2(1) + \varphi_1(2) = 10 + 18 = 28$

$g_2(0) + \varphi_1(3) = 0 + 35 = 35$

$\varphi_2(3) = \min(34,30,28,35) = 28$

$\varphi_2(4)$ анықтаймыз

$g_2(4) + \varphi_1(0) = 53 + 0 = 53$

$g_2(3) + \varphi_1(1) = 34 + 11 = 45$

$g_2(2) + \varphi_1(2) = 19 + 18 = 37$

$g_2(1) + \varphi_1(3) = 10 + 35 = 45$

$g_2(0) + \varphi_1(4) = 0 + 51 = 51$

$\varphi_2(4) = \min(53,45,37,45,51) = 37$

$\varphi_2(5)$ анықтаймыз

$g_2(5) + \varphi_1(0) = 75 + 0 = 75$

$g_2(4) + \varphi_1(1) = 53 + 11 = 64$

$g_2(3) + \varphi_1(2) = 34 + 18 = 52$

$$g_2(2)+\varphi_1(3)=19+35=54$$
$$g_2(1)+\varphi_1(4)=10+51=61$$
$$g_2(0)+\varphi_1(5)=0+76=76$$
$$\varphi_2(5)=\min(75,64,52,54,61,76)=52$$

3-ші кезең. Бірінші үш аудандарда кәсіпорындарды орналастырғанда оптималды стратегияны келесі формыла арқылы анықтаймыз:

$$\varphi_3(x)=\min\{g_3(x_3)+\varphi_2(x-x_3)\}$$

$\varphi_3(5)$ анықтаймыз

$$g_3(5)+\varphi_2(0)=74+0=74$$
$$g_3(4)+\varphi_2(1)=54+10=64$$
$$g_3(3)+\varphi_2(2)=36+18=54$$
$$g_3(2)+\varphi_2(3)=20+28=48$$
$$g_3(1)+\varphi_2(4)=9+37=46$$
$$g_3(0)+\varphi_2(5)=0+52=52$$
$$\varphi_3(5)=\min(74,64,54,48,46,52)=46$$

x = 5 кезінде минималды мүмкін шығындар болады 46 млн теңге.

1-ші кезеңнен 3-ге дейін кәсіпорындардың құрылысына кеткен шығындар анықталған. 3-ші кезеңнен 1-ге оралайық. 3-ші кезеңде 46 млн теңге минималды шығындар 9 + 37 деп алынған, яғни үшінші ауданда бір кәсіпорынды тұрғызу 9 млн. теңгеге сәйкес (кестені қара). 2-ші кезеңге байланысты 37 млн теңге 19 +18 қосқанда шыққан, яғни екінші ауданда екі кәсіпорынды тұрғызу 19 млн. теңгеге сәйкес. 1-ші кезеңге байланысты 18 млн бірінші ауданда екі кәсіпорынды тұрғызуға кеткен шығындарға сәйкес.

Оптималды стратегияның негізі: үшінші ауданда бір кәсіпорынды тұрғызуда, бірінші және екінші аудандарда екі кәсіпорындарды тұрғызуда, сонда кәсіпорындардың құрылысына және пайдалануға беруге кеткен шығындардың минималды құны құрайды 46 млн. теңге.

А және В бекеттер арасында жол ашу қажет (құбыр, шоссе), бірақ оған кеткен қосынды шығындардың мәні минималды болуы қажет.

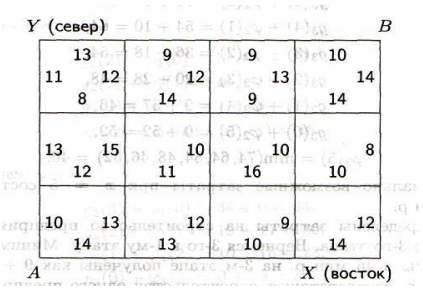

Шешім. А және В бекеттер арасындағы арақашықтықты қадамдарға (кесінділер) бөлеміз. Әр қадамда біз тек шығысқа (ось х бойынша) бағыттап жүре аламыз немесе тек солтүстікке (ось у бойынша). А

Сонда А және В арасындағы жол тепшекті сынған сызықты болып көрінеді, олардың кескінділері бір координатасының біріне паралельді. Кесінділердің әрқайсыларының құрылысына кеткен шығындар белгілі, миллион теңге 6.1 сурет.

Сурет 6.1

А дан В ға дейін арақашықтықты шығыс бағытта 4 бөлікке бөлеміз, солтүстік бағытта— 3 бөлікке. Жолды басқару жүйесі ретінде қарауға болады, мұнда басқару негізінде жүйе А күйінен соңғы В күйіне жылжыйды. Осы жүйенің күйі әр қадамның басында екі бүтін сандармен х және у координаталарымен сипатталады. Жүйенің әр күйлеріне (торапты нүктесі) шартты оптималды басқаруды табамыз. Оны таңдағанда үрдістің аяғына дейін барлық қалған қадамдардың құны минималды болуы қажет. Шартты оптималдау процедурасын кері бағытта жүргіземіз, яғни В нүктесінен А нүктесіне дейін.

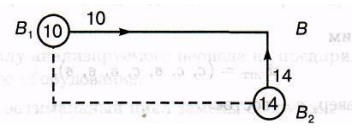

Соңғы қадамдың шартты оптимизациясын анықтаймыз (сурет 6. 2).

Сурет 6.2

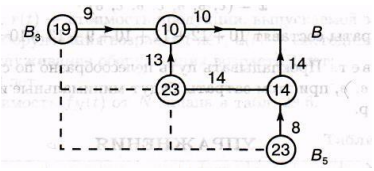

В нүтесіне B_1 немесе B_2 нүктелерден жетуге болады. Түйіндарында жолдың құның жазамыз. Минималды бағытты бағыттауышпен көрсетеміз. Соңғыға дейін бір қадамды қарастырайық (сурет 6.3).

Сурет 6.3

B_3 нүкте үшін шартты бағыт— ось X бойынша, ал B_5 нүкте үшін — ось Y бойынша. B_4 нүкте үшін басқаруды таңдаймыз

min(13+10,14+14)=min(23,28)=23
демек ось У бойынша.
Шартты оптимизацияны барлық қалған түйынды нүктелер үшін жүргіземіз.

Аламыз

$$\overline{x_{\text{ïîò}}} = (\tilde{n},\tilde{n},\hat{a},\tilde{n},\hat{a},\hat{a},\hat{a})$$

мұнда с — солтүстік, в —шығыс.
Минималды шығындар болады

10 + 13 + 8 + 12 + 9 + 9 + 10 = 71 млн теңге

Егер есепті әр кезеңдегі оптималдылық бойынша шығарсақ, онда шешім келесідей болады:

$$\overline{x} = (\tilde{n},\hat{a},\hat{a},\tilde{n},\hat{a},\tilde{n},\hat{a})$$

Шығындар 10 + 12 + 11 + 10 4- 9 + 13 + 10 = 75 > 71.

Жауабы. Жолды келесі схема бойынша жүргізу тиімді: с, с, в, с, в, в, в, сонда шығындар минималды болады 71 млн теңге.

4. Иллюстрациялық материал: Кәсіпорындарды құрылысқа және пайдалануға беру шығындарын минимизациялау. Көлік артерияларының және құбырларының құрылысына кеткен шығындарды табу тақырыбына презентациялық жұмыс

5.Әдебиет:
негізгі:
1. Бралиева Н.Б., Байбулекова Л.А., Тилегенов А.И. Основы информационного менеджмента. - Учебное пособие. Алматы: Экономика, 1998г.
2. Годин В.В. Управление информационными ресурсами. М.: Инфра - М, 1999г.
3. Информационные системы в экономике. - Учебное пособие под ред. Дика В.В. - М.: Финансы и статистика 1996г.
қосымша:
4. Введение в информационный бизнес. под ред. В.П. Тихомирова и А.В. Хорошилова. – М.: Финансы и статистика, 1996.
5. Костров, А.В. Основы информационного менеджмента: Учебное пособие. – М.: Финансы и статистика, 2001.
6. Введение в информационный бизнес/Под ред. В.П. Тихомирова и А.В. Хорошилова. – М.: Финансы и статистика, 2000.
7. Цисарь И.Ф., Нейман В.Г. Компьютерное моделирование экономики. - М.: Диалог - МИФИ, 2002. - 304 с.
8. Карлберг К. Бизнес - анализ с помощью Excel. - М.: Вильямс, 2001г.

6.Бақылау (сұрақтар, тесттер, тапсырмалар және т.б.)
Тапсырма:

Кәсіпкер қала ішінде үш аудандарында сұранысы бар аудандары бірдей «Өнімдер» шағын-дүкендерді салуды жоспарлаған. Оларды салуға арналған жер анықталған. Ихқа салынуға болатын белгілі орын. Олардың құрылысына және пайдалануға кеткен шығындар есептелген.

Шағын -дүкендерді орналастырғанда құрылысқа және пайдалануға кеткен шығындар минималды болуы қажет.

x	1	2	3	4
$g_1(x)$	a_{11}	a_{12}	a_{13}	a_{14}
$g_2(x)$	a_{21}	a_{22}	a_{23}	a_{24}
$g_3(x)$	a_{31}	a_{32}	a_{33}	a_{34}

Кесте 5.2. Коэффициенттердің мәндері

	1	2	3	4	5	6	7	8	9	10
a_{11}	10	5	22	15	8	26	18	12	19	24
a_{12}	21	9	35	25	13	44	29	21	36	43
a_{13}	32	16	47	41	21	67	42	28	53	62
a_{14}	45	21	61	53	28	89	57	37	67	79
a_{21}	8	6	20	13	9	25	17	11	20	25
a_{22}	22	11	37	26	14	46	30	22	37	41
a_{23}	30	17	46	40	20	65	41	27	54	64
a_{24}	46	20	58	55	27	91	55	35	65	78
a_{31}	9	4	23	17	7	24	20	13	18	24
a_{32}	20	8	36	24	15	47	32	20	35	44
a_{33}	31	15	50	39	22	64	44	29	55	60
a_{34}	44	19	59	52	30	93	59	39	69	81

1. Тақырып 5: Тәуекел және анықталмаған шарттарында кәсіпорынның өндірістік бағдарламасын анықтау

2. Мақсаты: Тәуекел және анықталмаған шарттарында кәсіпорынның өндірістік бағдарламасын анықтау есептерін шешуді үйрену

3. Дәріс тезистері

Кейбір есептерде, (ауа райы, сатып алушы сұранысы тағы басқалар) әрекеттерде іске асырылған шарт туралы мәліметтің жоқтығымен шақырылған анықталмағандықтар болады. Бұл шарттар басқа ойыншының саналы әрекеттен бағынышты емес, олар объективтік шындыққа ие болады. Мұндай ойындар табиғатпен ойындар деп аталады. Табиғатпен ойынаған адам алды-артын байқап әрекеттенуге тырбаңдайды, екінші ойыншы (табиғат, сатып алушы сұранысы) кездейсоқ әрекеттенеді. Ойынның шарты матрицамен беріледі

$$(a_{ij})_{m\times n}$$

Ұтымды стратегияны таңдауда пайдаланылатын критерийлердің бір қатары болады. Кейбірін қарап шығамыз.

1. Вальде критерий. Стратегияның максимумын қолданылуға ұсынылады. Ол келесі шарттан шығады

$$\max \min a_{ij}$$

және төменгі ойын бағасымен үйлеседі. Критерий пессимистік болып табылады, табиғат адам үшін ең жаман әрекетпен саналады.

2. Максимумның критерий. Ол шарттан таңдалады

$$\max \max a_{ij}$$

Критерий оптимистік болып табылады, табиғат адам үшін қолайлы саналады.

3. Гурвица критерий. Критерий келесі формула бойынша стратегияны ұсынады

$$\max\left\{\alpha \min a_{ij} + (1-\alpha)\max a_{ij}\right\}$$

Мұндағы α —оптимизмның дәрежесі $[0,1]$ аралықта өзгереді.

Критерий аралық позицияға мүмкіндік береді, мұнда адам үшін табиғаттың мінез-құлығы ең жаман немес ең жақсы ескеріледі. $\alpha = 1$ шартта критерий Вальде критерийіне айналады, $\alpha = 0$ — максимум критерийіне айналады. αға стратегияның таңдауы бойынша шешім тұлғаның жауапкершілігін көрсетеді. Қате шешімдердің жаман болған сайын, сақтандыруға адамдар көбейеді, ал α бірлікке жақындайды.

$(a_{ij})_{m\times n}$

4. Сэвидж критерий. Критерийдің мәні келесі стратегияны таңдауда: шектен тыс жоғары шығындарды болдырмау. Тәуекелдердің матрицасы табылады, оның элементтері адамд (фирма) қандай шығынға ие болатының көрсетеді, егер ол табиғаттың әр күйі үшін ең жақсы стратегияны таңдамаса.

Тәуекел матрицаның (r_{ij}) элементі формула бойынша табылады

$$r_{ij} = \max a_{ij} + a_{ij}$$

Мұндағы $\max a_{ij}$ — бастапқы матрицаның бағанасындағы максималды элемент.

Ұтымды стратегия көрсеткіші табылады:

$$\min\left\{\max(\max a_{ij} - a_{ij})\right\}$$

Мысал. "Фармацевт" фирма — биомедициналық бұйымдарын және дәрі-дәрмектерін аймақта өндіруші. Кейбір дәрі препараттарына сұраныстың шыңы жазғы мерзімге (анальгетики, жүрек-қолқа препараттар) , ал басқаларына күзгі мен көктемді мерзімге (антиинфекционды, жөтелгеқарсы) белгілі.

Өнімнің 1 шартты бірлікке шығын қыркүйек—қарашада құрайды: бірінші тобы бойынша 20 теңге (анальгетик, жүрек-қолқа препараттар).; екінші тобы бойынша 15 теңге (антиинфекционды, жөтелгеқарсы).

Фирманың маркетингінің қызметінің бірнеше соңғы жылдарында бақылаулары бойынша жылы ауа-райы шарттарында жүзеге асырады: суық ауа райы шарттарында — бірінші топтағы өнімнің 1525 шартты бірлігін және екінші тотағы өнімінің 3690 шартты бірлігін усл. ед. усл-ші бірінші топ и өнімі. ед. екінші тобы.

Ауа райының өзгерістеріне байланысты өнім шығаруда фирманың стратегиясын максималдық табысты бірінші топтағы өнімінің 1 шартты бірлік үшін 40 теңгемен және екінші топтағы өнімінің 1 шартты бірлік үшін 30 теңгемен сатқанда анықтау.

Шешім. Фирма екі стратегиялармен жұмыс жасайды:

А1 — биыл жылы ауа-райы болады;

А2 —ауа-райы суық болады.

Егер фирма А1 стратегияны қабылдаса және шындықта жылы ауа-райы болса (табиғат стратегиясы В1), онда шығарылған өнім (бірінші препараттарының 3050 шартты бірлігі және екінші тобының 1100 шартты бірлігі) толық сатылады және табыс құрайды

3050*(40-20)+1100*(30-15)=77500 теңге

Салқын ауа райы шарттарында (табиғат стратегиясы В2) екінші тобының препараттары толық сатылады, ал бірінші тобының тек қана 1525 шартты бірлік мөлшерінде және препараттардың бір бөлігі сатылмай қалады. Табыс құрайды:

1525*(40-20)+1100*(30-15)-20*(3050-1525)=16500 теңге

Аналог бойынша, егер фирма A_2 стратегияны қабылдаса және шынымен ауа райы суық болса, онда табыс болады:

1525*(40-20)+3690*(30-15)=85850 теңге

Жылы ауа райында табыс болады

1525*(40-20)+1100*(30-15)-(3690-1100)*15=8150 теңге

Фирманы және ауа райын екі ойыншы ретінде қарастырғанда, келесі төлемдік матрицаны аламыз

$$\begin{array}{c c} & \begin{array}{cc} B_1 & B_2 \end{array} \\ \begin{array}{c} A_1 \\ A_2 \end{array} & \begin{pmatrix} 77\,500 & 16\,500 \\ 8\,150 & 85\,850 \end{pmatrix} \end{array},$$

$$\alpha = \max(16500, 8150) = 16500$$
$$\beta = \min(77500, 85850) = 77500$$

Ойын бағасы $16500 тенге \le \upsilon \le 77500 тенге$ аралықта жатады

Төлеу матрицасынан фирманың табысы барлық шарттарда 16 500 р. кем емес болады, бірақ егер табиғаттық шарттар таңдаған стратегиямен сәйкес келсе, онда фирманың табысы 77 500 теңгеге дейін жету мүмкін.

Ойынның шешімін табамыз.

А1-ші стратегия фирма қолдайтын ықтималдығы x1 деп белгілеймыз, А2стратегияны — x2 арқылы және де x1=1 - x2, графикалық тәсілмен ойынға шешілімін шығарамыз

$$\overline{x_{\text{îïò}}} = (0{,}56; 0{,}44)$$

бұл ойынның бағасы $\upsilon = 46986$ теңге.

Дәрі препараттарының өндірістік ұтымды жоспары құрайды

0.56*(3050;1100)+0.44*(1525;3690)=(2379;2239.6)

Қорыта келгенде, фирмағы қазан қыркүйек айларында бірінші тобының препараттарының 2379 шартты бірлігін және екінші тобының препараттарының 2239, 6 шартты бірлігін өндіру тиімді және сонда кез келген ауа-райында кемінде 46 986 теңге табысты алуға болады.

Анықталмаған шарттарында, егер фирмаға аралас стратегиясын пайдалана алуға мүмкіндік болмаса (шарттар басқа ұйымдармен), онда фирманың ұтымды стратегияны анықтау үшін табиғаттың критерийін пайдаланамыз.

1. Вальде критерий:

max (min a_{ij})=max(16500,8150)=16500 теңге,

фирмағы A_1 стратегиясын пайдаланған тиімді

2. Максимум критерий:

max(max a_{ij})= max (77500, 85850)=85850 теңге

фирмағы A_2 стратегиясын пайдаланған тиімді

3. Гурвица критерий: $\alpha = 0{,}4$ деп анықтаймыз, сонда A_1 фирманың стратегиясы үшін

$\alpha \min a_{ij} + (1-\alpha)\max a_{ij}$ = 0,4*16500+(1- 0,4)*77500=53100 теңге,

A_2 стратегия үшін

$\alpha \min a_{ij} + (1-\alpha)\max a_{ij}$ =0,4*8150+(1-0,4)*85850=54770 теңге.

max(53100, 54770)=54770 теңге

фирмағы A_2 стратегиясын пайдаланған тиімді

4. Сэвиджа критерий. Бірінші бағанадағы максималды элемент— 77 500, екінші бағанада — 85 850.

Тәуекел матрицаның элементтері келесі өрнектен анықталады

$r_{ij} = \max(a_{ij} - a_{ij})$,

откуда r_{11} =77500-77500=0, r_{12} =85850-16500=69350,

r_{21} = 77500-8150=69350, r_{22}=85850-85850=0

Тәуекел матрица көрінісі

$$\begin{pmatrix} 0 & 69350 \\ 69350 & 0 \end{pmatrix}$$

min {max(max $a_{ij} - a_{ij}$)}=min (69350, 69350)=69350теңге

фирмағы A_1 немесе A_2 стратегиясын пайдаланған тиімді

Белгіленеміз, шешімдерді нақты таңдау үшін әр қаралған критерийлердің мәні қанағатты деп мойындай алмаймыз, дегенмен олардың бірлескен талдауы басқа басқару шешімдерді қабылдануын көрнекі ұсынады.

Табиғаттың әр түрлі күйлерінің талдау ықтималдылығы белгілі болғанда шешімді қабылдау критерийі ұтыстың математикалық күтімнің максимумы болып табылады.

Мысалы, табиғаттың әр түрлі күйлерінің таралу ықтималдылығы белгілі, ауа райының жылы және суық ықтималдықтарды тең және 0, 5 құрайды, онда фирманың ұтымды стратегиясы анықталады келесі формуламен:

max{(0,5*77500+0,5*16500);(0,5*8150+0,5*85850)}=(47000;47000)=47000 теңге

Фирмаға А1 немесе А2 стратегияларды пайдалану орынды

4. Иллюстрациялық материал: Тәуекел және анықталмаған шарттарында кәсіпорынның өндірістік бағдарламасын анықтау тақырыбына презентациялық,ұмыс

5.Әдебиет:

негізгі:

1. Бралиева Н.Б., Байбулекова Л.А., Тилегенов А.И. Основы информационного менеджмента. - Учебное пособие. Алматы: Экономика, 1998г.
2. Годин В.В. Управление информационными ресурсами. М.: Инфра - М, 1999г.
3. Информационные системы в экономике. - Учебное пособие под ред. Дика В.В. - М.: Финансы и статистика 1996г.

қосымша:

4. Введение в информационный бизнес. под ред. В.П. Тихомирова и А.В. Хорошилова. – М.: Финансы и статистика, 1996.
5. Костров, А.В. Основы информационного менеджмента: Учебное пособие. – М.: Финансы и статистика, 2001.
6. Введение в информационный бизнес/Под ред. В.П. Тихомирова и А.В. Хорошилова. – М.: Финансы и статистика, 2000.
7. Цисарь И.Ф., Нейман В.Г. Компьютерное моделирование экономики. - М.: Диалог - МИФИ, 2002. - 304 с.
8. Карлберг К. Бизнес - анализ с помощью Excel. - М.: Вильямс, 2001г.

6.Бақылау (сұрақтар, тесттер, тапсырмалар және т.б.)

Фирма ауа райының күйіне бағынышты сұранысы бар балалық көйлектер мен костюмдерді өндіріде. Мамыр — сәуір аралығында фирманың шығындары өнім бірлігіне құрайды: көйлек— А ақша бірлігі, костюмдер — В ақшаға бірлігі. Тауарды сату бағасы ақшамен құрайды С және D ақша бірлігін сәйкес.

Бірнеше алдыңғы жылдар бақылауларынан, фирма жылы ауа-райында Е дана көйлек және К дана костюмдерді өндіреді, салқын ауа райында М дана көйлек және N дана костюмдерді өндіреді.

Ауа райының өзгерістеріне байланысты өнім шығаруындағы фирманың стратегиясын, максималдық табысты қамтамасыз ететін анықтау қажет.

Есепті графикалық тәсілмен және табиғатпен ойындар критерийлерін пайдаланып, оптимизацияның дәрежесін α деп қабылдап (кестеде ұсынылған) шешіңіз.

Коэффициенттердің мәндері

	1	2	3	4	5	6	7	8	9	10
A	5	10	7	12	15	9	11	13	6	8
B	25	35	28	40	42	32	38	41	26	30
C	10	18	12	22	28	15	20	24	11	14
D	40	80	55	95	115	70	85	105	50	60
E	1220	1370	1340	1430	1460	1310	1390	1510	1480	1550
K	550	530	490	510	570	560	580	605	590	600
M	410	450	430	460	470	440	465	475	480	490
N	930	970	950	920	980	990	960	910	940	880
α	0.4	0.6	0.3	0.7	0.5	0.4	0.3	0.7	0.6	0.7

Нұсқаның өз нөміріңізді анықтаңыз. Кестеден есеп шартының коэффициенттерін сіздің нұсқаларыңызға тиісті таңдаңыз. Excel, Mathcad және Delphi қолданып, міндетті шешіңіз, қорытынды жасаңыз.

1. Тақырып 6: Жаппай қызмет ету жүйелеріндегі еңбек ресурстарын қолданудың тиімділігін ұйғару

2. Мақсаты: Жаппай қызмет ету жүйесінің элементтерін пайдаланып, есептерді шешуді үйрену

3. Дәріс тезистері

Мұндай жағдайларымен жиі кездесіп қалуға болады: дүкендерінің кассаларындағы сатып алушыларын кезегі; бағдаршаммен тоқтатылған автокөліктердің қатарлары; жөндеулерді күтіп тұрған станоктардің қатары, және т.б. Бұл жағдайлардың барлығын бір жағдай біріктіреді –ол жүйенің күту күйінде болу керектігі. Күту жаппай қызмет ету жүйелері (СМО) деп аталған, қызмет көрсететін жүйелер көрсеткіштерінің таралуы және қызмет көрсетуде қажеттіліктердің пайда болу ықтималдылығы болып табылады.

СМО зерттеу мақсаты: жүйенің кейбір сипаттамаларын бақылауға алу, қызмет ету сапасы мен қызмет ететің бірліктердің санының арасындағы байланысты орнату. Қызмет ететің бірліктердің саны жоғарлаған сайын қызмет ету сапасы да жоғарлайды. Бірақ қызмет көрсететін бірліктер санның артық болуы экономикалық қолайсыз.

Өнеркәсіпте СМО шикізаттың, материалдардың, бұйымдардың қоймаға түсуінде және қоймадан оларды беруінде; бір жабдықта бөлшектердің номенклатурасын өңдеуінде; жабдықты жөндеу мен баптау ұйымында; кәсіпорындардың қызметтерінің қызмет көрсететін бөлімдерінің саның анықтауында және тағы басқаларда қолданылады.

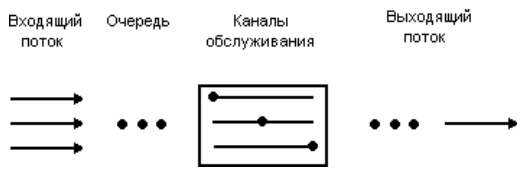

СМОның негізгі элементтері өтініштердің көздері, олардың кіріс ағыны, қызмет көрсету арналары және шығыс ағыны болып табылады. Схемалық түрде бұл 8.1 суретте көрсетілген.

Кезектің қалыптасу мінезіне байланысты СМО бөлінеді:

1) қабылдамай жіберуі мүмкін жүйелері, мұнда өтініш қызмет көрсетудің барлық арналары бос емес кезде кезекке тұрмайды және қызмет көрсетілмей жүйені тастап кетеді;
2) шексіз күтулермен жүйелері, мұнда барлық арналары өтініш түскенде бос емес кезде өтініш кезекке тұрады.

Кезектің шекті ұзындығымен және күтумен аралас түрдегі жүйелері бар: егер кезекте орын қашанда бос емес кезде түскен өтініш қабылданбайды. Кезекке түскен өтініш міндетті түрде қаралады.

Қызмет көрсету арналарының саны бойынша СМО бірканалды және көпканалды болып бөлінеді.

Көздің орналасқан жеріне байланысты жүйенің талаптары ажыратылған (өтініштердің көзі жүйеде табылмайды) және түйықталған (өтініштердің көзі жүйеде табылады) болып бөлінеді.

СМО элементтерін жеке қарап шығамыз.

Кіріс ағыны: практика жүзінде өтініштердің қарапайым таралуы болып келеді, оның қасиеттері стационарлық, ординарлық және срңында мәселелердің жоқтығы.

Уақыттын кейбір аралығында талаптардың (өтініштердің) анықталған санның түсу ықтималдығы тек уақыт аралықтың ұзындығына ғана байланысты екендігін стационарлық өтініш сипаттайды.

Бір уақытта екі немесе бірнеше өтініштердің түсуін болдырмайтын ординарлық ағын.

Осы мезетке дейін неше, қашан және қанша өтініштердің түсуіне өтініштердің қаралуы байланысты еместігін зардаптың жоқтығы сипаттайды. Осы жағдайда t уақыт аралылығында қызмет көрсетуге түскен өтініштердың ықтималдылығы k-ға теңдігін екендігін Пуассон заңы анықтайды.

$$P_k(t)=\frac{(\lambda t)^k}{k!}e^{-\lambda t},$$

мұндағы λ − өтініш ағындарының қарқындылығы, яғни уақыт бірлігіндегі өтініштердің орташа саны:

$\lambda=1/\bar{\tau}$ (адам/мин, р./ч, автом./дн., кВт/ч),

мұндағы $\bar{\tau}$ − екі көршілес өтініштердің арасындағы уақыт интервалының орташа мәні.

Осы өтініштердің ағыны үшін екі көршілес өтініштердің арасындағы уақыт келесі таралу ықтималдылықпен таралған

$f(t) = \lambda e^{-\lambda t}$.

Қызмет көрсету басындағы кезекте кездейсоқ күту уақытын экспоненциалды үлестірілген деп саналады:

$f(t) = \nu e^{-\nu t}$,

мұндағы ν − кезектін жылжу интенсивтілігі, яғни уақыт бірлігінде қызмет көрсетілген өтініштердің орташа мәні:

$\nu = 1/\bar{t}_{оч}$,

мұндағы $\bar{t}_{оч}$ − кезекте күтудің орташа мәні.

Шығу ағыны қызмет көрсету арнаның ағынымен байланысты, мұнда қызмет көрсету ұзақтығы $\bar{t}_{обс}$ кездейсоқ мән болып табылады және тығыздығы бар көрнекті таралу заңына бағынады

$f(\bar{t}_{обс}) = \mu e^{-\mu t}$,

мұндағы μ − қызмет көрсету ағынының қарқындылығы, яғни уақыт бірлігіндегі қызмет көрсетілген өтініштердің орташа саны:

$\mu = 1/\bar{t}_{обс}$ (адам/мин, р./дн., кг/ч, құжат/күн),

мұндағы $\bar{t}_{обс}$ − қызмет көрсетудің орташа уақыты.

СМОның маңызды сипаттамасы, λ және μ біріктіретін жүктеме қарқындылығы болып табылады

$\rho = \lambda / \mu$.

Арналық ажыратылған СМО қарастырайық

Қабыл алмаудағы СМО

Негізгі түсінктемелер

Қабыл алмаудағы жүйеге түскен өтініш және барлық арналарды бос емес теп тапқан өтініш қабылданбай, жүйені қызмет көрсетілмей тастап кетеді. Мысалы барлық өтініштер үшін тең дәрежеде барлық арналар ашық, кіріс ағыны қарапайым, бір өтінішті ($\bar{t}_{обс}$) көрнекті заң бойынша үлестірілген.

Тұрақталған ережені есептеуге арналған формулалар

1. Қызмет көрсету арналарының бос тұрудың ықтималдылығы, өтініштер жоқ кезде ($k = 0$):

$$P_0 = 1/\sum_{k=0}^{n}\rho^k / k!$$

2. Қызмет көрсетуге түскен өтініш барлық арналарды бос емес деп тапқан($k = n$), қызмет көрсетуіне қабылданбайтынның ықтималдылығы:

$P_{отк} = P_n = P_0\rho^n/n!$

3. Қызмет көрсету ықтималдылығы:

$P_{обс} = 1 - P_{отк}$.

4.Арналарды қызмет ететіндердің орташа мәні:

$\bar{n}_3 = \rho P_{обс}$.

5. Қызмет ететін арналардың бөлігі:

$k_3 = \bar{n}_3 / n$.

6. СМО абсолюттік өткізу қабілеті:
$A = \lambda P_{обс}$.

Шексіз күтумен СМО

Негізгі түсініктемелер

Шексіз күтумен жүйесіне түскен өтініш барлық арна бос емес деп тапқан, кезекке тұрады және арналардың бірлерінің босауын күтеді.

Сапа қасиеттің негізгі сипаттамасы (өтініштің кезекте болу уақыты) күту уақыты болып табылады.

Мұндай жүйелерге қызмет көрсетуде істен шығудың жоқтығы тән, яғни $P_{отк} = 0$ және $P_{обс} = 1$.

Күтумен жүйелері үшін кезектің тәртібі бар болады:

1) кезек бойынша қызмет көрсету «бірінші келген – бірінші қызмет көрсетілген» негізі бойынша;
2) кездейсоқ ұйымдаспаған қызмет көрсету «бірінші келген –соңынан қызмет көрсеттілген» негізі бойынша;
3) басымдылық бойынша қызмет көрсету «кезексіз – полковниктер мен генералдар» негізі бойынша.

Тұрақталған ережені есептеуге арналған формулалар

1. Қызмет көрсету арналарының бос тұрудың ықтималдылығы, өтініштер жоқ кезде ($k = 0$):

$$P_0 = 1/\sum_{k=0}^{n}(\rho^k / k!) + \rho^{n+1} / n!(n-\rho).$$

$\rho/n < 1$ болжамдалады.

2. k өтініштерге қызмет көрсету ықтималдылығы:

$$P_k = \rho^k P_0 / k!, \quad 1 \le k \le n.$$

3.Барлық арналарға қызмет көрсету ықтималдылығы:

$$P_n = \rho^n P_{0/n!}$$

4.Өтініш кезекте болып қалу ықтималдылығы:

$$P_{оч} = \frac{\rho^{n+1}}{n!(n-\rho)} P_0 .$$

5.Кезектегі өтініштердің орташа мәні:

$$\overline{L}_{оч} = \frac{\rho^{n+1}}{(n-1)!(n-\rho)^2} P_0 .$$

6.Кезекте өтінішті күту орташа уақыты:

$$\overline{t}_{оч} = \overline{L}_{оч} / \lambda .$$

7. СМО-да өтініштің болу уақыты:

$$\overline{t}_{смо} = \overline{t}_{оч} + \overline{t}_{обс} .$$

8. Қызмет көрсететін бос емес арналардың саны:

$$\overline{n}_3 = \rho .$$

9. Бос арналардың саны:

$$\overline{n}_{св} = n - \overline{n}_3 .$$

10. Қызмет көрсететін арналардың бос еместіктің коэффициенті:

$$k_3 = \overline{n}_3 / n .$$

11. СМО өтініштердің орташа саны:

$$\overline{z} = \overline{L}_{оч} + \overline{n}_3 .$$

Күтумен және кезектін шектелген ұзындығымен СМО

Негізгі түсініктемелер

Күтумен және кезектін шектелген ұзындығымен жүйеге түскен өтініш барлық арналарды тауып және шектелген кезекті бос емес деп тұжырымдап, жүйеден қызмет етілмей шығып кетеді.

Жүйенің сапа қасиетінің негізгі сипаттамасы - қызмет көрсету өтінішке қабылданбау болып табылады.

Кезектің ұзындығына шектеу келесіден бола алады:

1) кезекте өтініштің болу уақытына жоғарыдан шектеу;
2) кезектің ұзындығына жоғарыдан шектеу;
3) өтініштің жүйеде жалпы болу уақытына шектеу.

Тұрақталған ережені есептеуге арналған формулалар

1. Қызмет көрсету арналарының бос тұрудың ықтималдылығы, өтініштер жоқ кезде ($k = 0$):

$$P_0 = 1/\left\{\sum_{k=0}^{n}\frac{\rho^k}{k!} + \frac{\rho^{n+1}}{n!(n-\rho)}\left[1-\left(\frac{\rho}{n}\right)^m\right]\right\}.$$

2.Қызмет көрсетпеу ықтималдылығы:

$$P_{отк} = \frac{\rho^{n+m}}{n!n^m}P_0.$$

3. Қызмет көрсету ықтималдылығы:

$$P_{обс} = 1 - P_{отк}.$$

4.Абсолюттік өткізу қабілеті:

$$A = P_{обс}\cdot\lambda.$$

5.Бос емес арналардың орташа мәні:

$$\bar{n}_3 = \frac{A}{\mu}.$$

6. Кезектегі өтініштердің орташа мәні:

$$\bar{L}_{оч} = \frac{\rho^{n+1}}{n\cdot n!}\frac{1-(\rho/n)^m(m+1-m\rho/n)}{(1-\rho/n)^2}P_0..$$

7. Кезекте өтінішті күту орташа уақыты:

$$\bar{t}_{оч} = \frac{\bar{L}_{оч}}{\lambda}.$$

8.Жүйедегі өтініштердің орташа мәні:

$$\bar{z} = \bar{L}_{оч} + \bar{n}_3..$$

9.Жүйеде болудың орташа мәні:

$$\bar{t}_{смо} = \frac{\bar{z}}{\lambda}.$$

СМО қарамауды пайдаланып міндеттерді қарастырайық.

Цехтың ТТБ бөлімінде үш контролер жұмыс істейді. Барлық контролер бос емес, олар алдынала түскен бөлшектерді қызмет етеді, сонда егер жаңа бөлшек ТТБқа түскенде ол заңсыз тексерілмеген болып өтіледі. ТТБқа бір сағат ішінде түскен бөлшектердің орташа саны 24 тең, бір бөлшекке қызмет етуге контролер орташа 5 минут уақытын жұмсайды. Бөлшек қызмет етілмей өту ықтималдылығын, котроллер қанша уақытқа дейін бос еместігін және $P^*_{обс} \geq 0{,}95$ (* - берілген мәні $P_{обс}$) шарт орындалу үшін қанша котролер қажет екендігін анықтау керек.

Шешім. Есептің шарты бойынша λ = 24 бөлшек/сағ = 0,4 бөлшек/мин, $\bar{t}_{обс}$ = 5 мин? Сонда μ = 0,2, ρ = λ/μ = 2.

1.Қызмет ету аранлардың бос тұру ықтималдылығы:

$$P_0 = \frac{1}{2^0/0!+2^1/1!+2^2/2!+2^3/3!} = \frac{1}{1+2+2+1{,}3} = 0{,}1587$$, мұнда 0! = 1.

3. Қызмет етпеу ықтималдылығы:

$P_{отк}=2^3\cdot 0.1587/3! = 0{,}21.$

4. Қызмет ету ықтималдылығы:

$$P_{обс} = 1 - 0{,}21 = 0{,}79.$$

4.Арналарды қызмет ететіндердің орташа мәні:

$$\bar{n}_3 = 2\cdot 0{,}79 = 1{,}58.$$

5. Қызмет ететіндердің арналарды үлесі:

$\bar{k}_3 = 1{,}58/3 = 0{,}526.$

6. Абсолюттік өткізу қабілеті:

$A = 0{,}4 \cdot 0{,}79 = 0{,}316.$

Егер $n = 3 \quad P_{обс} = 0{,}79 \le P^*_{обс} = 0{,}95.$ Сол есептерді $n = 4$ үшін жүргізсек, онда

$P_0 = 0{,}14$, $P_{отк} = 0{,}093$, $P_{обс} = 0{,}907$.

Себебі $P_{обс} = 0{,}79 \le P^*_{обс} = 0{,}95,$ есептерді $n = 5$ үшін жүргізсек, онда

$P_0 = 0{,}137$, $P_{отк} = 0{,}035$, $P_{обс} = 0{,}965 \ge P^*_{обс} = 0{,}95.$

Жауабы. $n = 3$ болған жағдайда бөлшек ТБК-ны қызмет етілмей өтетіндігі туралы ықтималдылық 21% құрайды, ал котролерлер 53% қызмет етіп бос емес болады.

Қызмет етудің ықтималдылық көресткішін 95% жоғары болдыру үшін, бестен кем емес контролер қажет.

Шексіз күтумен СМО пайдаланып міндетті қарастырайық.

Мысал 2.

Сберкассада салымшыларға қызмет көрсету үшін үш контролер -кассир бар (n = 3). Салымшылардың ағыны λ = 30 адам/сағ қарқындылықпен сберкассаға келеді. Бір салымшыға контролером - кассир орташа $\bar{t}_{обс} = 3$ мин ұзақтықта қызмет көрсетеді.

Сберкассада сипаттамасын объект СМО ретінде анықтау қажет.

Шешімі. Қызмет көрсету ағынның қарқындылығы $\mu = 1/\bar{t}_{обс} = 1/3 = 0{,}333$, жүктеме қарқындылығы $\rho = 1{,}5$.

1. Бір жұмыс күннің ішінде контролер –кассирлердің бос тұрудың ықтималдылығы:

$$P_0 = \frac{1}{\frac{1{,}5^0}{0!} + \frac{1{,}5^1}{1!} + \frac{1{,}5^2}{2!} + \frac{1{,}5^3}{3!} + \frac{1{,}5^4}{3!(3-1{,}5)}} = 0{,}210.$$

2.Барлық контролер-кассирлерді бос емес жағдайда ұстап қалу ықтималдылығы:

$$P_n = \frac{1{,}5^3}{3!} 0{,}21 = 0{,}118.$$

3. Кезектін ықтималдылығы:

$$P_{оч} = \frac{1{,}5^4}{3!(3-1{,}5)} 0{,}21 = 0{,}118.$$

4. Кезектегі өтініштердің орташа мәні:

$$\bar{L}_{оч} = \frac{1{,}5^4}{(3-1)!(3-1{,}5)^2} 0{,}21 = 0{,}236.$$

5. Кезекте өтінішті күту орташа уақыты:

$$\bar{t}_{оч} = \frac{0{,}236}{0{,}5} = 0{,}472 \text{ мин.}$$

6. СМО-да өтініштің болу орташа уақыты:

$$t_{СМО} = 0{,}472 + 3 = 3{,}472 \text{ мин.}$$

7. Бос арналардың орташа саны:

$$\bar{n}_{св} = 3 - 1{,}5 = 1{,}5.$$

8. Қызмет көрсететін арналардың бос еместіктің коэффициенті:

$$k_3 = \frac{1{,}5}{3} = 0{,}5.$$

9. Сберкассаға келушілердің орташа мәні:

$$\bar{z} = 0{,}236 + 1{,}5 = 1{,}736 \text{ адам.}$$

Жауап. Контролер - кассирлардың бос тұру ықтималдылығы жұмыс уақыттан 21% құрайды, келушіге кезектен бас тарту ықтималдылығы 11, 8% құрайды, кезекте келушілердің орташа мәні 0, 236 адам, келушілердің қызмет көрсетуді күту уақыты 0, 472 минут.

Кезектің шекті ұзындығымен және күтумен СМО қолданып міндетті қарастырайық.

Мысал 3. Дүкен қала маңындағы жылы жайлардан ерте көкөністерді алады. Жүкпен автокөліктері күнніне λ = 6 машина қарқындылығымен әр түрлі уақытта келеді. Көкөністерді сатуға даярланған жабдықтар мен қоймалар екі автомашиналармен (m = 2) алып келген тауарларды сақтай алады және өңдей алады. Дүкенде үш бөлшектеп өлшеушілер жұмыс істейді (n = 3), әрқайсы бір машинадан тауарды ұзақтығы $t_{осб} = 4$ сағат өңдей алады. Сменалық жұмыс күйінде жұмысшының жұмыс уақыты 12сағат.

Тауарларды толық өңдеу ықтималдылығы $P^*_{обс} \geq 0{,}97$.болу үшін, қосалқы бөлмелердің сыйымдылығы қандай болуы қажет.

Шешім. Бөлшектеп өлшеушілердің жүктеу қарқындылығын анықтаймыз:

$\rho = \lambda/\mu = 6/3 = 2$, $\mu = 1/\bar{t}_{осб} = 1\cdot 12/4 = 3$ авт./күн

Машина жоқ кезде бөлшектеп өлшеушілердің бос тұрыпқалу ықтималдылығы:

$$P_0 = 1:\left\{\frac{2^0}{0!} + \frac{2^1}{1!} + \frac{2^2}{2!} + \frac{2^3}{3!} + \frac{2^{3+1}}{3!(3-2)}\left[1 - \left(\frac{2}{3}\right)^2\right]\right\}^{-1} = 0{,}128,$$

2.Қызмет көрсетпеу ықтималдылығы:

$$P_{отк} = P_{n+m} = 0.128\ \frac{2^{3+2}}{3!3^2} = 0.075.$$

3.Қызмет көрсету ықтималдылығы:

$$P_{обс} = 1 - 0{,}075 = 0{,}925.$$

Себебі $P_{обс} = 0{,}925 < P^*_{обс}\ \ 0{,}97,$ m = 3 үшін аналогты есептерді жүргіземіз, сонда аламыз

$$P_0 = 0{,}122, \quad P_{отк} = 0{,}048, \quad P_{обс} = 0{,}952.$$

Себебі $P_{обс} = 0{,}952 < P^*_{обс}\ \ 0{,}97,$ m = 4 қабылдаймыз.

Осы жағдай үшін

$P_0 = 0{,}12$, $P_{отк} = 0{,}028$, $P_{обс} = 0{,}972$,

0,972>0,97, қосалқы бөлмелердің сыйымдылығын m = 4 дейін өсіру қажет.

Берілген қызмет көрсету ықтималдылығына жету үшін бөлшектеп өлшеушілердің санын көбейтуге болады, ол үшін n = 4, 5 кзектесіп СМО есептеулерді жүргізуге болады.

СМО басқа қалған параметрлерін есептелген жағдайлар үшін $P_0 = 0{,}12$, $P_{отк} = 0{,}028$, $P_{обс} = 0{,}972$ кездегі табамыз.

4.Абсолюттік өткізу қабілеті:

$$A = 0{,}972 \cdot 6 = 5{,}832 \text{ авт./күн.}$$

5. Бос емес каналдардың (бөлшектеп өлшеушілердің) орташа мәні:

$$\bar{n}_3 = 5{,}832/3 = 1{,}944.$$

6. Кезектегі өтініштердің орташа мәні:

$$\bar{L}_{оч} = \frac{2^4}{3\cdot 3!}\frac{1-(2/3)^4(4+1-4\cdot 2/3)}{(1-2/3)^2}\cdot 0{,}12 = 0{,}548..$$

7. Қызмет көрсетуді күту орташа уақыты:

$$\bar{t}_{оч} = \frac{0{,}548}{6} = 0{,}09 \text{ дн.}$$

8.Дүкендегі машиналардың орташа мәні:

$$\bar{z} = 0{,}548 + 1{,}944 = 2{,}492 \text{авт.}$$

9.Машиналардың дүкенде болудың орташа мәні:

$$\bar{t}_{смо} = \frac{2{,}492}{6} = 0{,}415 \text{ дн.}$$

Жауап. Дүкендегі қосалқы бөлмелердің сыйымдылығы 4 машина (m = 4) алып келген тауарларды сиыдыру керек және тауарларды толық өңдеу ықтималдылығы $P_{обс}$= 0,972 тең болады.

4. Иллюстрациялық материал: Жаппай қызмет ету жүйелеріндегі еңбек ресурстарын қолданудың тиімділігін ұйғару тақырыбына презентациялық жұмыс

5.Әдебиет:
негізгі:

1. Бралиева Н.Б., Байбулекова Л.А., Тилегенов А.И. Основы информационного менеджмента. - Учебное пособие. Алматы: Экономика, 1998г.
2. Годин В.В. Управление информационными ресурсами. М.: Инфра - М, 1999г.
3. Информационные системы в экономике. - Учебное пособие под ред. Дика В.В. - М.: Финансы и статистика 1996г.

қосымша:

4. Введение в информационный бизнес. под ред. В.П. Тихомирова и А.В. Хорошилова. – М.: Финансы и статистика, 1996.
5. Костров, А.В. Основы информационного менеджмента: Учебное пособие. – М.: Финансы и статистика, 2001.
6. Введение в информационный бизнес/Под ред. В.П. Тихомирова и А.В. Хорошилова. – М.: Финансы и статистика, 2000.
7. Цисарь И.Ф., Нейман В.Г. Компьютерное моделирование экономики. - М.: Диалог - МИФИ, 2002. - 304 с.
8. Карлберг К. Бизнес - анализ с помощью Excel. - М.: Вильямс, 2001г.

6. Бақылау (сұрақтар, тесттер, тапсырмалар және т.б.)

Тапсырма:

Жасайтын өтініштердің ағыны қарапайым болып табылған жорамалда келесі міндеттер шешілсін. Бір өтінішті қызмет көрсету ұзақтығы көрнекті заң бойынша үлестірілген.

1. Қала әкімшілігінің кезекшісінде бес телефон болады. Телефон қоңыраулары бір сағат ішінде 90 өтініштер қарқындылықпен түседі, әңгімелердің орташа ұзақтығы 2 минут құрайды.

Әкім кезекшісінде көрсеткіштері СМО объект ретінде анықталсын.

2. Дүкен жанындағы автокөлік тұрақтыда бір автокөлік арналған 3 бос орын бар. Автокөліктер бір сағат ішінде 20 автокөлік қарқындылықпен тұраққа келеді. Тұрақта автокөліктердің болу ұзақтығы орташа 15 минут құрайды. Жүргінші жерде тұрақ рұқсат етілмейді.

Тұрақта автокөліктерден бос орындардың орташа саның және тұрақтыға келген автокөлік бос орынның табылмайтын ықтималдылығын анықтау қажет.

3. Кәсіпорынның АТСы бір уақытта 5тен аспайтын сөйлесулерді қамтамасыз етеді. Әңгімелердің орташа ұзақтығы 1 минут құрайды. Станцияға орташа бір секунд ішінде 10 телефон шақырулар жасалынады.

АТС сипаттамаларын СМО объекті ретінде анықтау.

4. Жүк өзеннің портына бір тәулікте орташа 6 жүк кемелер келеді. Портта 3 кран болады, әрқайсы орташа сегіз сағат ішінде 1 жүк кемеге қызмет көрсетеді. Крандар тәулік бойы жұмыс істейді.

Порт жұмыс мінездемесін СМО объект ретінде анықтаңыз және оның жұмысының жақсарту бойынша қажетті нұсқауларды беріңіз.

5. Ауылдағы «Жедел жәрдем» қызметте 3 диспетчер тәулік бойы кезекте болады, олар 3 телефон аппарата қызмет көрсетеді. Егер диспетчерлер бос емес кезде науқаска дәрігердің шақыруына өтініш жасалынса, онда абонент қабылданбайды. Өтініштердің ағыны минутына 4 шақыруды құрайды. Өтініш орташа 1,5 минут рәсімделеді.

«Жедел жәрдем» қызмет жұмысының негізгі көрсеткіштерін СМО объект ретінде анықтаңыз және кемінде 90% қоңырау шалуларды қанағаттандыру үшін қанша телефон аппараттары қажет екенің есептеңіз.

6. Шаштараз салонында 4 шебер бар. Келушілерді кіріс ағыны бір сағат ішінде 5 адам қарқындылықпен жүреді. Бір клиентке қызмет көрсету орташа уақыт 40 минут құрайды.

Қызмет көрсетуге кезектің орташа ұзындығын анықтаңыз, кезекті шексіз деп санаңыз.

7. Жанармайды беру станцияда жанармайды құятын 2 колонка орнатылған. Станцияның жанында құюды күтіп тұрған 2 автомашинағы алаң табылады. Станцияға орташа 3 минутта бір машина келеді. Бір машинаға қызмет көрсетілу уақыты орташа 2 минут құрайды.

Жанармай құятын станцияның жұмыс мінездемесін СМО объект ретінде анықтаңыз.

8. вокзалда тұрмыстық қызмет шеберханасында үш шебер жұмыс істейді. Егер клиент шеберханаға шеберлер бос емес кезде кірсе, онда ол шеберханадан қызмет көрсетуді күтпей кетеді. Бір сағат ішінде шеберханаға келетін клиенттердің саны орташа 20 тең. Клиентке қызмет көрсетуге шебер орташа 6 минут уақытын жұмсайды.

Бір сағат ішінде шеберханада қызмет алатын клиенттердің қабылданбау ықтималдылығын, клиентке қызмет көрсету ықтималдылығын және олардың орташа саны мен орташа бос емес шеберлердің саның анықтаңыз.

9. Ауылдың АТСы бір уақытта 5тен аспайтын сөйлесулерді қамтамасыз етеді. Сөйлесулердің уақыты орташа 3 минут құрайды. Станцияға шақырулар орташа 2 минут сайын жасалынады.

АТС абсолюттік өткізу қабілетін, бос емес арналардың орташа мәнің және өтініш қабылданбайтының ықтималдылығын анықтаңыз.

10. Жанармай құятын станцияларда 3 колонка бар. Станция жанындағы алаңда құюды күтіп тұрған бір ғана машина сияды, егер ол алаң бос емес болса, онда станцияға келген кезекті машина кезекке тұрмай көрші станцияға өтеді. Станцияға машиналар орташа 2 минут сайын келеді. Бір машинаға қызмет көрсету орташа 2,5 минут құрайды.

Машинаның қабылданбау ықтималдылығын, станцияның абсолюттік өткізу қабілетін, құюды күтіп тұрған машиналардың орташа санын, кезектегі машинаның құюды күтудің орташа уақытын анықтаңыз.

11. Шағын дүкенде сатып алушыларға екі дүкенші қызмет көрсетеді. Бір сатып алушыға қызмет көрсетудің орташа уақыты 4 минут. Сатып алушылардың ағынның қарқындылығы 3 адам минутына. Дүкеннің сыйымдылығы мынандай: кезекте бір уақытта 5тен аспайтын адамдар бола алады. Сатып алушы толып кеткен дүкенге (кезекте 5 адам тұр) келсе, онда ол сыртта күтпей кетіп қалады.

Дүкенге келген сатып алушы дүкенде қызмет көрсетілмей шығып кету ықтималдылығын анықтағыз.

12. Қала сыртындағы темір жол станциясында екі терезелі касса қызмет көрсетеді. Демалыс күндері тұрғындар темір жолымен белсенді пайдаланады, сонда жолаушылар ағынның қарқындылығы 0, 9 адам/минутына құрайды. Кассир бір жолаушыға орташа 2 минут қызмет көрсетеді.

Кассадағы жолаушылардың орташа санын және жолаушылардың билет алуға кеткен орташа уақытын анықтаңыз.
Нұсқаның өз нөмірін анықтаңыз. Excel, Mathcad және Delphi қолданып есептерді шешіңіз, қорытынды жасаңыз
.

1. Тақырып 7: Кәсіпорынның қорларын басқару үлгілерді қолданып экономикалық міндеттерді шешу

2. Мақсаты: Кәсіпорынның қорларын басқару үлгісін қолданып, міндеттерді шешуді үйрену

3. Дәріс тезистері

Кәсіпорындар, фирмалар әр түрлі қорларға ие болады: шикізаттар, қосалқы бұйымдар, сатылуға арналған дайын өнімдер және тағы басқа қорлар. Осы ұқсас материалдардың жиынтығы уақытша пайдаланбайтын экономикалық ресурстары ретінде қаралатын кәсіпорынның қорлары деп аталады.

Қорлар әр түрлі себептер бойынша жасалынады. Оның бірісі - егер өндірістің кейбір мезетінде басқа кәсіпорыннан қамтылатын бөлшектердің бір түрі қажет етілсе және ол қоймада болмаса, онда өндірістің процесі тоқтап қалу мүмкін. Сондықтан қоймада бөлшектердің осы түрі және керекті саны әрқашанда болу керек. Дегенмен егер қорды үлкейтсек, онда оларды сақтау құны өседі. Қорларды басқару міндеті - ол кәсіпорын үшін орынды шешімді таңдау.

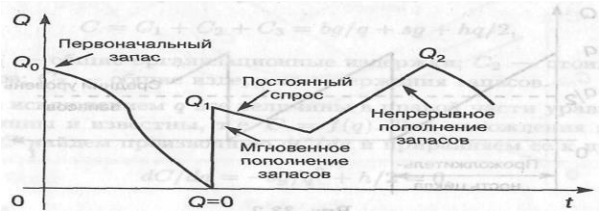

Қорларды басқарудың математикалық қарапайым үлгілерін қарастырайық. 9.1 суретте қоймада бар Q қорлардың t уақыт ішінде өзгеру мүмкіндіктердің графиктері (осы қаралатын қорлар үшін) ұсынылған.

Сурет 9.1

Q деп тек қана бір түрдегі бұйымды немесе материалды (тауарларды) тұсінеміз. Егер бұйымға өтініш түссе, онда жіберіледі және Q мәні азаяды. Сұраныстың шамасы уақыт ішінде үздіксіз деп болжамдаймыз,. Егер Q = 0, онда сол бұйымның жетіспеушілігі орын алады.

Шығындарға қатысты факторларды ескеруге тиісті қорды басқару жағдайда белгілі бір зерттеулерді жүргіжу үшін кез-келген математикалық үлгі қолданылады.

Тауарларды жеткізу мен ресімдеуге қатысты шығындарды — ұйымдастыру шығындары деп бөлінеді, ал қорлардың мазмұны - сақтауға қатысты шығындар. Олар сақтаудың процесінде амортизация (бұйым бұзылып, ескіре алады, олардың саны да азая алады және т.б.) нәтижесінде пайда болады. Дефицитке қатысты шығындар да бола алады: егер қоймасынан тауардың жеткізіп тұруы орындалмаса, онда істен шығуға қатысты қосымша шығындар пайда болады. Мысалы, бұл ақшалай айыппұл немесе тікелей сезілмейтін зиян (мысалы, тұтынушыларды жоғалту немесе болашақта бизнестің нашарлауы). Қоймаға жеткізілген тауардың саны партияның өлшемі деп аталады.

Қорларды басқарудың негізгі үлгісі

Шамалардың үлгісін құрастыру үшін қажетті белгілерді енгіземіз. Деректерді 9.1 кестеге орналастырамыз.

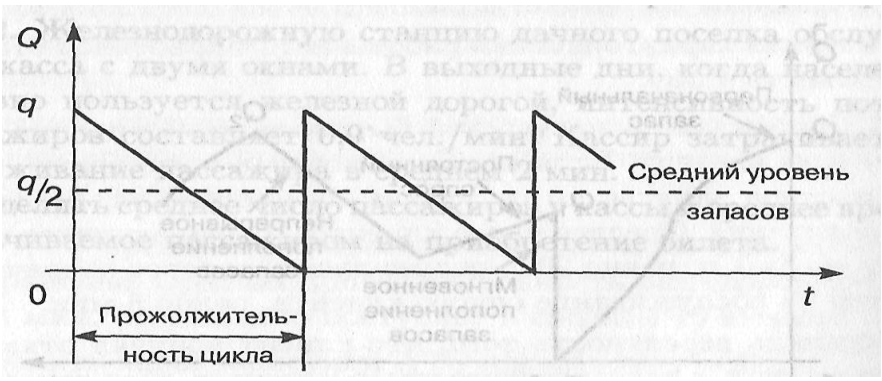

Қорлардың өзгеріс кестесі 9.2-ші суретте ұсынылған.

Сурет 9.2

Жылдық сұранысты *g* жеткізіп тұру *q* мөлшерінде қанағаттандыру үшін, бір жылда *g/q* жеткізіп тұруды немесе партияларды қамтамасыз ету керек. Қорлардың орташа деңгей q/2 құрайды.

Кесте 9.1

Шама	Белгіленуі	Өлшем бірлігі	Ұсыныстар
Сұраныстың қарқындылығы	g	Жылына тауралардың бірлігі	Сұраныс тұрақты және үздіксіз; барлық сұраныс қанағаттандырылады
Үйымдастырушылық шығындар	b	Жылына теңге	Шығындар тұрақты, партияның көлеміне қатысты емес
Тауардың бағасы	s	Жылына теңге	Таурадың бағасы тұрақты; тауардың бір ғана түрі қарастырылады
Қорладың шығындары	h	Жылына тауар бірлігіне теңге	Жылына тауар бірлігін сақтау құны тұрақты
Партия өлшемі	q	Бір партияды тауарлардың бірлігі	партияның өлшемі тұрақты; Қордағы тауарлардың деңгейі нөлге тең болған жағдайда тез арада тауардың түсуі қамтамасыз етіледі

Шығындардың теңдеуі келесі

$C = C_1 + C_2 + C_3 = bg/q + sg + hq/2,$

мұндағы C_1 — жалпы ұйымдастырушылық шығындар; C_2 — тауардың құны; Сз — қорлардың мазмұнның жалпы шығындары.

q дан басқа барлық шамалар теңдеудің оң жағында тұрақты және белгілі, яғни

$C = f(q).$

Сның минимумын анықтау үшін dC/dq туындыны тауып, нольге теңестіреміз:

$dC/dq = -bg/q^2 + h/2 = 0,$

бұдан

$$q_{\text{їїò}} = \sqrt{2bg/h}$$

мұндағы $q_{опт}$ — партияның оптималды өлшемі.

Кейбір кезде қызығып тауар партиясының ұтымды өлшемін оптималды өлшеміне сәйкес келмейтін тапсырысты беруге болады. Бұл, жеткізіп тұрудың ұйымдастыру мен мазмұн шығындарының үлкеюіне соғады. Осыны көрсетейік.

Болжаймыз, оптималды өлшемнің орынына тауарлардың партиясына 0,5 $q_{опт}$ тең тапсырма берілген. Шығындардың негізгі теңдеуінен

$C = C_1 + C_2 + C_3 = bg/q + sg + hq/2$

табамыз

$C\text{-}C_2 = C\text{-}sg = bg\sqrt{h/2bg} + h\sqrt{2bg/4h} = \sqrt{2bgh}$ Тапсырыс кезінде 0,5 $q_{опт}$ аламыз

$$C' - C'_2 = 2\,bg\sqrt{h/2bg} + h\sqrt{2bg/16h} = \sqrt{2bgh} + \sqrt{2bgh}/4 = 5\sqrt{2bgh}/4 = 5(C - C_2)/4$$

Қорыта келгенде, 0,5 $q_{опт}$ ($q_{опт}$ орынына) өлшемімен тауар партиясының тапсырысы жалпы қорлардың мазмұнындағы және жеткізіп тұруды ұйымдастыруында шығындардың үлкеюі 25% құрайды. Ұқсас суретті жеткізіп тұру тапсырыстарды $q_{опт}$ -дан жоғары берген жағдайда байқауға болады.

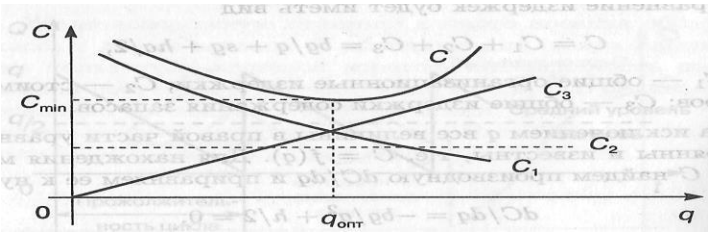

Жеке құрайтын шамалардың өзгерістерін 9.3 суретте график түрінде бейнеленеміз.

Сурет 9.3

9.3 суреттен байқауға болады: *q* шамасының өсуі С1дің қатты төмендетуіне алып келеді, бұл кезде Сз h/2-ге пропорционалды өседі. q шаманың аз мәндерінде *С* мәні C_{min} мәніне дейін азаяды.

$q_{опт}$ нүктесінде *q* шамасы өскен сайын С шығындардың шамасы C_2 + Сз нәтижеге жақындайды.

Өндірістік қорлардың үлгісі

Негізгі үлгіде қоймаға тауарлардың түсуі бір күннің ішінде тез арада орындалады деп болжамдадық. Енді өндірістік линиясынан (үрдестен) қоймаға тікелей дайын тауарлардың түсуі қамтамасыз етіледі. Тауарлардың қоймаларға түсуі үздіксіз болғаның санаймыз. Осы жағдайда міндеттің үлгісі өндірістік жеткізіп тұрудың үлгісі деп аталады.

Тауардың қоймаға келіп түсетін жылдамдығын *p* деп белгілейміз. Бұл шама жылына өндірістік үрдіспен (линиямен) шыққан тауарлардың санына тең. Қалған басқа белгілер мен жорамалар қорларды басқарудағы негізгі үлгісіндегідей қолданылады.

Ортақ шығындарды минимизациялайтын партияның ұтымды өлшемін анықтаймыз.

9.

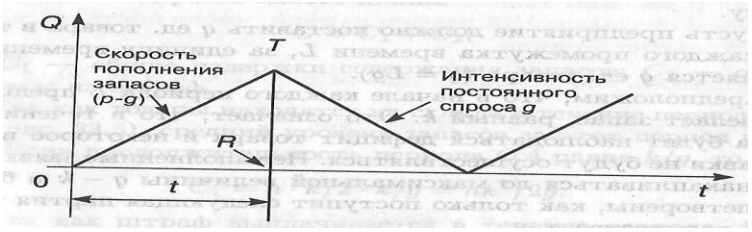

4 суретте өндірістік қорлар үлгісінің өзгерісі ұсынылған.

Сурет 9.4

Негізгі үлгідегідей жылдық жалпы шығындар құрайды

$C = C_1 + C_2 + Сз$,

$C_1 = bg/q$,

$C_2 = sg$.

Қорлардың орташа деңгейін алу үшін келесіні ескеру қажет:

$RT = (p — g)t$ - қорлардың максималды деңгейі, $q — pt$ – бір өндірістік қойылымдағы таурлардың саны.

Сонда қорлардың орташа деңгейі максималдылықтан жартысын құрайды және тең болады

(p – g)q/2p

Нәтижесінде

$C = bg/q + sg + q(p - g)/2p$.

$dC/dq = 0$ теңдеуді шешкенде өндірістік қойылымдардың партия үлгісінің оптималды өлшемін анықтаймыз:

$q_{опт} = \sqrt{2pbg/(p-g)h}$.

Айыппұлдарды қосатын қорлардың үлгісі

Дефицит мерзімдерін рұқсат ететін мүмкіндіктердің негізіндегі негізгі үлгіні қарастырайық, мұнда дефицит келесі жеткізіп тұрулармен, уақытылы жеткізіп алмауға айыппұлдарымен жабылады.

Мысалы кәсіпорын L уақыттың әр аралығында тауардың q бірлігін жеткізу керек, уақыттың бірлігінде тауардың g бірлігі (q = Lg) жеткізіледі.

Әр мерзімнің L басында кәсіпорын k-ға тең қорларды жинайды деп үйғарайық. Бұл дегеніміз уақыттын белгілі бір мерзімінде тауардың дефициті байқалады және тауар жеткізілуі тоқтатылады. Орындалмаған өтініштер жоғары шамаға дейін *q — к* жинақталады және тауарлардың келесі партиясы q көлемінде түскенде ғана қанағаттандырылады.

Кәсіпорынмен тауарлар қажетті мерзімнен кейін жеткізілген соң, сол кәсіпорынға бағынышты айыппұл салынады, оның көлемі тауарды кешігіп жеткізудің уақытына байланысты. Мұндай үлгі орынды, себебі кейбір жағдайларды k шамасынан асатын қорларды сақтауға қосымша ақшаларды жұмсағаннан, айыппұлды төлеген тиімдірек болып келеді.

Қорларды басқару міндеті - k мәнін таңдағанда барлық шығындарды, айыппұлға және сақтауға кеткен шығындарды қоса минимизациялау бағыттау қажет.

9.

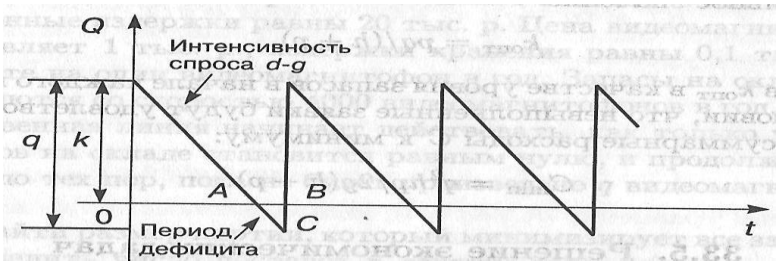

5 суретте қорлардың өзгеріс үлгісі ұсынылған.

Сурет 9.5

Оптималды k мәнің анықтау үшін келесі белгіленулерді енгіземіз:

h — уақыт бірлігінде тауарды сақтау бірліктін шығыны;

p — бір күндегі мәулет(отсрочка) үшін тауардың бірлігіне есептелген айыппұлға шығындар.

Бір циклдің шығының табымыз: C=C1+C2

Мұндағы C1 — қорлардың жалпы шығындары; C2 —айыппұлға ортақ шығындар.

OA мерзімде тауарлар қоймада болғандықтан (6.5 суретті қара) осы мерзімдегі қорлардың орташа деңгей к/2 тең болады. Егер OA мерзімнің ұзақтығы к/g тең болған жағдайда C1 келесі өрнекпен анықталады

C1 = h*k/2* к/g = hk2/2g.

Айыппұлдар $AB = (q — к)/g$ мерзімінде төленгеннен кейін, "туар-күніне" орташа мәні ABC үшбұрыштың ауданына тең, оған айыппұл салынады. Үшбұрыштың ауданды тең болады:

$(q-k)/g*(q-k)/2,$

қайдан $C_2 = p(q - к)^2/2g$. Соңында

$C = hk^2/2g+p(q-k)^2/2g.$

dC/dk тауып, $dC/dk = 0$ теңдеуді шешіп, оптималды мәнді табамыз:

Орындалмаған өтініштер қанағаттандырылады деген шарттан, әр циклдің басында қорлардың деңгейі ретінде $k_{опт}$ алып, барлық C шығындардың жиынтығын минимумға түйістіреміз:

$C_{min}=q^2hp/2g(h+p)$

Қорларды басқарудың негізгі үлгісін қолданып міндетті шешеміз.

1-ші мысал. Бір қалыпты сұраныс қарқындылығы жылына 2000 теледидар құрайды. Бір партия үшін ұйымдастыру шығындары 20 мың теңгеге тең. Тауардың бірлік бағасы 1 мың теңгеге тең, ал теледидарларды ұстау шығындары 0, 1 мың теңгені жылына бір теледидар үшін құрайды.

Партияның ұтымды өлшемін, циклдің ұзақтығын және жеткізулердің санын табыңыз.

Шешім. Міндеттің шарты бойынша g = 2000, b = 20, s = 1, h = 0, 1.

Жыл бойындағы шығындар:

$C = C_1 + C_2 + C_3 = 40\,000/q + 2000 + q/20,$

$dC/dq = -40000/q+1/20$

$q_{опт} = \sqrt{800000} \approx 894$ бірлік,

$n_{опт} = 2000/ q_{опт} \approx 2{,}24$

$t_{опт} = 365/ n_{опт} \approx 163$ күн.

Жауап. Партияның ұтымды өлшемі — 894 теледидар, жеткізіп тұрудың саны 2, 24, циклдің ұзақтығы 163 күнді құрайды.

Өндірістік жеткізіп тұру үлгінің қолдануымен міндетті қарап шығамыз.

2-ші мысал. Фирмамен бір қалыпты сұранысы бар бейнемагнитофондардың шығару қарқындылығы жылына 2000 дана құрайды. Ұйымдастыру шығындары 20 мың теңгеге тең. Бейнемагнитофонның бағасы 1 мың теңге құрайды, жылына бір бейнемагнитофонға есептегенде сақтаудың шығындары 0, 1 мың теңгеге тең. Қоймадағы қорлары жылына 4000 бейнемагнитофондар жылдамдықпен толықтырылады. Қорлардың қоймасындағы деңгейі нөлге тең болған жағдайда ғана өндірістік сызық (үрдіс) жұмыс істей бастайды және жұмысты q бейнемагнитофондар жасамағанша жалғастыра береді.

Барлық шығындарды минимизациялайтын партияның өлшемін табыңыз. Жылына жеткізіп тұрудың өлшемін, жеткізіп тұрудың ұзақтылығын, циклдің ұзақтылығын, қорлардың максималды деңгейін және жеткізіп тұрудың өлшемі оптималды шартынан жеткізіп тұрудың орташа деңгейін анықтау қажет.

Шешім.

Осы міндеттің үлгісі өндірістік жеткізіп тұру үлгісі келесі параметрлермен болып келеді:

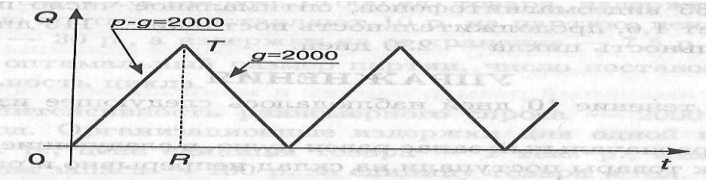

$g = 2000$, $b = 20$, $h = 0{,}1$, $s = 1$, $p = 4000$. Қорлардың өзгеру графигі 9.6 суретте көрсетілген.

Сурет 9.6

Жыл бойындағы партиялардың саны: $n = g/q = 2000/q$.
Жеткізіп тұрудың ұзақтылығы: $t = q/p = q/4000$.
Циклдің ұзақтылығы: $L = 1/n = q/g = q/2000$.
Қорлардың максималды деңгейі: $RT = (p - g)t = 2000 \cdot q/4000 = q/2$.
Қорлардың орташа деңгейі: $RT/2 = q/4$
Шығындардың теңдеуі: $C = C_1 + C_2 + C_3 = bn + sg + qh/4$.
$dC/dq = 0$ теңдеуді шешіп, аламыз

$q_{опт} = \sqrt{2*4000*20*2000/2000*0,1} = 1265$ бейнемагнитофондар.

Жеткізіп тұрудың оптималды мәндерін, жеткізіп тұрудың ұзақтылығын, циклдің ұзақтылығын анықтаймыз,:
$n_{опт} = 2000/1265 \approx 1,6$ жеткізулер,
$t_{опт} = 1265/4000 \approx 115$ күн,
$L_{опт} = 365/1,6 \approx 230$ күн.

Жауап. Әр жеткізгенде қоймаға 1265 бейнемагнитофондар жеткізілу қажет. Жеткізіп тұрудың оптималды мәні 1,6, жеткізіп тұрудың ұзақтылығы — 115 күн және циклдің ұзақтылығы — 230 күн құрайды.

4. Иллюстрациялық материал: Кәсіпорынның қорларын басқару үлгілерді қолданып экономикалық міндеттерді шешу тақырыбына презентациялық жұмыс

5..Әдебиет:
негізгі:
1. Бралиева Н.Б., Байбулекова Л.А., Тилегенов А.И. Основы информационного менеджмента. - Учебное пособие. Алматы: Экономика, 1998г.
2. Годин В.В. Управление информационными ресурсами. М.: Инфра - М, 1999г.
3. Информационные системы в экономике. - Учебное пособие под ред. Дика В.В. - М.: Финансы и статистика 1996г.
қосымша:
4. Введение в информационный бизнес. под ред. В.П. Тихомирова и А.В. Хорошилова. – М.: Финансы и статистика, 1996.
5. Костров, А.В. Основы информационного менеджмента: Учебное пособие. – М.: Финансы и статистика, 2001.
6. Введение в информационный бизнес/Под ред. В.П. Тихомирова и А.В. Хорошилова. – М.: Финансы и статистика, 2000.
7. Цисарь И.Ф., Нейман В.Г. Компьютерное моделирование экономики. - М.: Диалог - МИФИ, 2002. - 304 с.
8. Карлберг К. Бизнес - анализ с помощью Excel. - М.: Вильямс, 2001г.

6. Бақылау (сұрақтар, тесттер, тапсырмалар және т.б.)

Тапсырма:

1. 10 күннің ішінде қорлардың келесі өзгерістері байқалады:

— бастапқы қор нөлге тең болған, келесі екі тәулікте тарлар қоймаға үздіксіз және бірқалыпты 500 данадан түсіп тұрды, қорларды жұмсау болмаған;

— келесі төрт күнде қорда болатын тауарларға сұраныс бірқалыпты және үздіксіз 250 данадан жіберілген, қорларды толықтыру болмаған;

— келесі төрт күнде тауарларға қажеттілік 200 данаға дейін өзгерген. Сұранысты қанағаттандыру және қорларды толықтыру мақсатымен күніне қоймаға 300 дана жеткізіліп тұрды (қоймадан және қоймаға жеткізіп тұру үздіксіз және бірқалыпты болды).

10-күндік мерзімі үшін қорлардың өзгеріс графигін салыңыз, мерзімнің аяғында қоймадағы қорлардың шамасын анықтаңыз. Барлық мерзім үшін қорлардың орташа деңгейін есептеп шығарыңыз.

2. Фирмаға мектептің құрылысына жылына тұрақты қарқындылықпен жұмсалатын 20000 қап цемент қажет болады. Ұйымдастыру шығындары — 0, 5 мың теңге партияға, бір қап цементтің бағасы 1000 теңге құрайды. Бір қап цементті сақтауына кеткен шығындар оның құнынан 12, 5% бағаланған.

Жылына жеткізіп тұрудың партиясын, циклдің оптималды ұзақтығын және жеткізіп тұрулардың оптималды санын анықтаңыз.

3. Тапсырысты орындау шығын — 2 ақша бірлігін құрайтыны белгілі, бір жылда жүзеге асырылған тауарлардың саны — 1000 дана, бірлік тауардың сатып алу бағасы — 5 ақша бірлігі, сақтаудың шығыны сатып алудан 20% бағаланған.

Тапсырыстың ең оптималды өлшемін анықтаңыз.

4. Кейбір тауардың қорларын басқару жүйесі негізгі үлгіге бағынады. Жылма -жыл тұрақты қарқындылықпен сұраныс 15 000 бірлікті құрайды, тауарларды жеткізіп тұруын ұйымдастыруына кеткен шығындар 10 теңге партиясына құрайды, тауардың бірліг бағасы — 30 теңге, ал оны сақтауға кеткен шығындар —7, 5 теңге жылына құрайды.

Партияның оптималды өлшемін, Жеткізулердің санын, циклдің ұзақтылығын анықтаңыз.

5. Бірқалыпты сұраныстың қарқындылығы жылына — 2000 тауар бірлігі. Бір партия үшін ұйымдастыру шығындары — 20 мың теңге, тауардың бірлік бағасы — 1 мың теңге, қорларды ұстау шығындары — 100 теңге жылына бір тауар үшін. Жүйе негізгі үлгімен сипатталады деп ұйғарып партияның оптималды өлшемін анықтаңыз.

6. Кәсіпкер тауарларға 50 бірлік мөлшерінде тұрақты сұранысқа ай сайын ие болады. Ол тауарды жабдықтаушыдан 6 ақша данаға бағасымен сатып алады, сонымен бірге жеткізіп беру және ресімдеу бойынша шығындар және де басқа даярлайтын операцияларға шығындар 10 ақша бірлікке құрайды. ед. Егер тауарларды сақтауға кеткен шығындар тауардың бағасынан 20% тең болса, онда қалай жиі кәсіпкер өз тауар қорын толықтыру керек?

7. Фирма тауарлардың партиясының q оптималды мәннің орынына тапсырысты 50% көп беріп қойды.

Тауарды сақтаудың жалпы шығындары мен жеткізіп тұруды ұйымдастырудың шығындары тауарды жеткізіп тұрудың оптималды нұсқасына қарағанда неше есе өзгереді?

8. Фирма тауарлардың партиясының q оптималды мәннің орынына тапсырысты 30% көп беріп қойды.

Тауарды сақтаудың жалпы шығындары мен жеткізіп тұруды ұйымдастырудың шығындары тауарды жеткізіп тұрудың оптималды нұсқасына қарағанда неше есе өзгереді?

9. Тапсырысты орындауға кеткен шығындар 10 ақша бірлігіне тең екендігі белгілі. Тауарларға жылдық сұраныс — 1470 т, партияның жеткізіп тұрудың лптималды өлшемі 35т. Тапсырысты орындауға кеткен жылдық шығындарды анықтаңыз.

10. сұранысы бар тауарлар күніне 45 бірлік орташа жылдамдықпен сатылады, ал өндіру жылдамдығы орташа 450 бірлік күніне. Тауарларды жеткізуіне және ұйымдастыруына кеткен шығындар 5 мың теңге партиясына құрайды, қорларды сақтауға кеткен шығындар тауардың бағасынан 20% тең.Тауардың құны төмендегідей қалыптасады: қызмет көрсетушілердің еңбекақысы 0, 4 құрайды, материалдарға шығын— 0, 5, үстеме (накладные) шығын — 0, 6 (теңге тауар бірлігіне, әр тауардың бірлігі үшін бұл мәндерді жинақталады).

Партияның оптималды өлшемін анықтаңыз және қор пайда болуына себеп болған жалпы минималды шығындарды анықтаңыз (жыл бойындағы тауардың бірлігіне есептеңіз). Бір жылда — 300 жұмыс күндер.

1. Тақырып 8: Қаржылық ресурстардың шектеулі шарттарындағы инвестициялық жобалардың тиімділігін анықтау жүйесін әзірлеу

2. Мақсаты: Симплекс-әдістердің қызметтері туралы міндетті шешуді үйрену

3. Дәріс тезистері

Объект бойынша ресурстардың таралуын таңдағанда тағайындаулардың құны минимизациялану қажет. Әр ресурс тек бір рет тағайындалады және әр объектіге тек бір ғана ресурс тағайындалады деп болжамдалады.

Тағайындау туралы міндеттерді қолдану мүмкіндіктері 10.1 кестеде келтірілген.

Кесте 10.1

Ресурстар	Объектілер	Тиімді критерии
Жұмысшылар	Жұмыс орын	Уақыт
Жүк көліктері	Бағыттар	Шығындар
Станоктар	Бөлімдер	Өнділген өнімнің көлемі
Экипаждар	Рейстер	Бос тұру уақыты
Коммивояжер	Қалалар	Тауар айналымы

Бағалардың матрицасы *C* келесідей болады

$C=(c_{ij})$

мұндағы c_{ij} — i-ші ресурсті *j-ші* объектіге тағайындалуымен байланысты шығындар, $i = j = \overline{1, n}$,

мұндағы *n* —объектілердің немесе ресурстардың саны.

Белгілейміз:

$$x_{ij} = \begin{cases} 1, \textit{егер} \text{ i - ші ресурсj- ші объектіге тагайындалса} \\ 0, \text{баска турде} \end{cases}$$

Қорыта келгенде, міндеттің шешімі келесі түрде $X = (x_{ij})$ жазыла алады.

Ықтимал шешім тағайындау деп аталады. Ол $X = (x_{ij})$ матрицаның әр бағанасында тек бір ғана элементті және сол матрицаның әр жолында тек бір ғана элементті таңдау жолымен оңай тұрғызылады.

С матрицаның c_{ij} элементтері, Х матрицаның $x_{ij} = 1$ элементтеріне сәйкес келеді, оларды шеңберлермен белгілейміз:

$$C = (c_{ij}) = \begin{pmatrix} 4 & 7 & 0 \\ 0 & 3 & 8 \\ 6 & 0 & 9 \end{pmatrix}$$

$$\tilde{O} = (x_{ij}) = \begin{pmatrix} 0 & 0 & 1 \\ 1 & 0 & 0 \\ 0 & 1 & 0 \end{pmatrix}$$

Математикалық қойлым:

$$L(x) = \sum_{i=1}^{n}\sum_{j=1}^{n} c_{ij} x_{ij} \to \min$$

шектеулер:

$$\begin{cases} \sum_{j=1}^{n} x_{ij} = 1, \quad i = \overline{1,n} \\ \sum_{i=1}^{n} x_{ij} = 1, \quad j = \overline{1,n} \\ x_{ij} = 0 \text{ èëè } 1 \end{cases}$$

Қаржылық ресурстардың шектеулі шарттарындағы инвестициялық жобаларды таңдау

Егер жоба оң таза келтірілген құнға ие болса, онда салымдарды жоспарлау кезінде сол жоба орындалуға қабылдану мүмкін. Дегенмен кәсіпорындар үшін шындықта оның жобаларды жүзеге асыруына қаржылық ресурстардың кемшілікке қатысты шектеулер бар болады. Сонда осы жағдайда бір жобаны (немесе жобалар тобын) таңдаудың әдістері бойынша қажеттісі таңдалады: бір жағынан бұл жоба максималды таза келтірілген құның қамтамасыз етеді, екінші жағынан – инвестиция үшін бөлінген қаржыларға "жатуға" мүмкіндік береді.

Кәсіпорында кейбір бағдарламаларды орындауы үшін бес инвестициялық жобалар бар, олардың таза келтірілген құны 10.2 кестеде көрсетілген. Дегенмен кәсіпорын барлық жобаларды қаржыландыра алмайды: ағымдағы жылға және келесі екі жылға бөлінген қаржылардың сомасы толық көлемде инвестициялауға қажеттіден төмен.

Сонымен бірге қалған қаржылық сомалар келесі жылға аударылмайды және бір жобаға бірден жоғары инвестициялық қаржыландыру қаралмаған.

Бөлінген қаржыларды инвестициялық жобаларда оптималды тәсілмен тарату қажет.

Кесте 10.2

Жоба номері	Таза келтірілген құны, ақша бірлігі	Қажетті салымдар, ақша бірлігі		
		1 жыл	2 жыл	3 жыл
1	40	12	8	17
2	60	17	17	20
3	38	10	7	21
4	50	7	22	6
5	55	17	14	20
Инвестицияға бөлінген қаржылырдың құны		54	62	70

Шешім. J жобаға салымдардың үлесін x_j деп белгілейік, мұнда $j = \overline{1,5}$. Сонда бірінші жобаға таза келтірілген құны $40x_1$ құрайды, екінші жобаға - $60x_2$ құрайды және т.б. Сонымен бірге инвестициялардың құны бірінші, екінші үшінші жобаларға 54, 62 және 70 сәкес ақша бірліктен аспау керектігін ескеру қажет. Ең үлкен тұтас таза келтірілген құнымен бір немесе бірнеше жобалар тобын таңдау қажет.

Бұл экономикалық есептін математикалық үлгісі келесідей болады

$L(x) = 40x_1 + 60x_2 + 38x_3 + 50x_4 + 55x_5 \to \max$

шектеулерде:

$12x_1 + 17x_2 + 10x_3 + 7x_4 + 17x_5 \leq 54,$

$8x_1 + 17x_2 + 7x_3 + 22x_4 + 14x_5 \leq 62$

$17x_1 + 20x_2 + 21x_3 + 6x_4 + 20x_5 \leq 70,$

және $xj = 0$ немесе 1, $j = \overline{1,5}$. (жоба қаржыландырылады немес жоқ).

Есепті компьютерде шешу барысында аламыз $x_1 = x_2 = x_4 = x_5 = 1$, $x_3 = 0$. Былайша айтқанда 1, 2, 4 и 5-ші жобаларды қаржыландыру қажет. Сонда ғана үш жыл ішінде 177 ақша бірлікте (кәсіпорынмен 186 ақша бірлік көлемінде бөлінгенде) ақшалай қаражаттар қажет болады. Таза келтірілген бағасының сомасы максималды болып, 205 ақша бірлігін құрайды. Кез келген жылдардың санында, ұсынылып отырған қаржыландыруда бағдарламалардың айнымалы аяқталған санына математикалық үлгіні тұрғызуға мүмкін бар.

4. Иллюстрациялық материал: Қаржылық ресурстардың шектеулі шарттарындағы инвестициялық жобалардың тиімділігін анықтау жүйесін әзірлеу тақырыбна презентациялық жұмыс

5.Әдебиет:

негізгі:

1. Бралиева Н.Б., Байбулекова Л.А., Тилегенов А.И. Основы информационного менеджмента. - Учебное пособие. Алматы: Экономика, 1998г.
2. Годин В.В. Управление информационными ресурсами. М.: Инфра - М, 1999г.
3. Информационные системы в экономике. - Учебное пособие под ред. Дика В.В. - М.: Финансы и статистика 1996г.

қосымша:

4. Введение в информационный бизнес. под ред. В.П. Тихомирова и А.В. Хорошилова. – М.: Финансы и статистика, 1996.
5. Костров, А.В. Основы информационного менеджмента: Учебное пособие. – М.: Финансы и статистика, 2001.
6. Введение в информационный бизнес/Под ред. В.П. Тихомирова и А.В. Хорошилова. – М.: Финансы и статистика, 2000.
7. Цисарь И.Ф., Нейман В.Г. Компьютерное моделирование экономики. - М.: Диалог - МИФИ, 2002. - 304 с.
8. Карлберг К. Бизнес - анализ с помощью Excel. - М.: Вильямс, 2001г.

6.Бақылау (сұрақтар, тесттер, тапсырмалар және т.б.)

Тағайындау туралы міндетті симплекс әдісімен шешу.

Аудандық әкімшілік 5 инвестициялық жобаларды қаржыландырады, оның әр қайсы келесі үш жыл ішінде орындалу мүмкін. Толық көлемде қаржыландырудың мүмкін еместігіне байланысты қай анықталған инвестициялық жобалар орындалу мүмкін. Олар максималды таза келтірілген құның қамтамасыз ету қажет. Таза келтірілген құнның күтілетін шығындары және жобаларды қаржыландыру бойынша шектеулер төменде келтірілген.

Белгіленулердің кестесі

Жоба номері	Ьаза келтірілген құны, ақша бірлігі	Қажетті салымдар, ақша бірлігі		
		1 жыл	2 жыл	3 жыл
1	b_1	a_{11}	a_{12}	a_{13}
2	b_2	a_{21}	a_{22}	a_{23}
3	b_3	a_{31}	a_{32}	a_{33}
4	b_4	a_{41}	a_{42}	a_{43}
5	b_5	a_{51}	a_{52}	a_{53}
Инвестицияға бөлінген қаржылырдың көлемі		c_1	c_2	c_3

Кесте Нүсқалар бойынша тапсырмалар кестесі

Белгіленуі	Нүсқалар бойынша мәндер									
	1	2	3	4	5	6	7	8	9	10
b_1	40	45	25	30	20	15	35	30	18	25
b_2	60	70	33	50	30	40	45	50	30	35
b_3	38	42	40	25	25	60	20	30	50	40
b_4	50	55	28	40	15	30	60	45	40	15
b_5	55	60	29	35	40	20	50	20	30	28
a_{11}	10	12	13	8	5	15	5	20	30	50
a_{21}	15	17	12	20	10	25	20	5	15	40
a_{31}	8	10	17	15	20	30	10	25	20	30
a_{41}	5	7	20	10	15	20	8	10	40	20
a_{51}	15	17	7	18	10	40	15	18	25	40
a_{12}	6	8	15	20	10	20	10	30	35	60
a_{22}	15	17	16	18	20	35	25	10	20	30
a_{32}	5	7	20	25	35	40	20	35	25	40
a_{42}	20	22	25	30	25	25	15	20	50	30
a_{52}	12	14	10	15	15	50	20	25	30	50
a_{13}	15	17	19	25	20	30	15	35	40	70
a_{23}	18	20	21	30	30	40	30	20	25	50
a_{33}	19	21	25	35	40	50	25	40	30	60
a_{43}	4	6	28	30	30	35	20	25	60	40
a_{53}	18	20	15	35	25	60	30	30	35	50
c_1	44	54	60	50	40	100	50	60	100	150
c_2	52	62	75	80	90	140	70	100	140	180

c_3	60	70	90	130	130	180	100	130	170	230

1. Тақырып 9: Салықтың ұтымды мөлшерлемесі, имитациондық моделдеу. Бизнес кәсіпкерлік-жоспарлар, өнімге жоспар, оңтайландыру технологиясы

2. Мақсаты: Имитациондық моделдеу әдістерімен пайданың салықсалудың ұтымды мөлшерлемесін анықтау

3. Дәріс тезистері

Мәселелік жүйені ерекшелендіру (объектілер мен функциялар)

Заң шығарушы салық мөлшерлемесін жариялайды.

Бюджет кәсіпорынның пайдасынан алынған салық төлемдерін алады. Кәсіпорындар пайдаға салық мөлшері бойынша бюджетке қаражаттарды бөліп шығарады.

Сипаттама үлгісі

Мемлекет пайдаға салық мөлшерлемесін жариялайды және фирмалардан бюджетке қаражаттарды шығарады. Фирмалар меншікті капиталға ие, пайданы шығарып, бюджетке қаражаттарды салық мөлшері бойынша бөліп шығарады. Постсалықтық пайда таратылмаған пайда секілді толығымен фирманың меншікті капиталына қосылады. Дивидендтер төленбейді, пайдасынан ешқандай да басқа салымдар таратылмайды. Барлық пайда тек екі ағынға ғана бөлінеді: бюджетке, ал қалғаны - банктің меншікті капиталына.

Математикалық үлгі

Салық түсімдерінің сомасы үлгіленетін периодтың ішінде келесі формуламен агықталады

$$BD_t = \sum_{t=tb}^{t=tf} PRF_t * TXRT,$$

мұндағы BD_t – моделдеудің басынан бастап жылдың соңына дейін бюджетке түскен қаражаттардың соммасы t, теңге;

t - уақыт, жыл. Қорлар үшін бұл – жылдың аяғы, ағындар үшін белгілі бір жылдың уақыттық интервалы;

tf - соңғы (final) моделдеу жылы;

tb - бастапқы (begin) моделдеу интервалы;

PRF_t – салыққа дейін пайда (profit), кәсіпорын бір жыл t ішінде тапқан пайда, теңге/жыл;

TXRT – пайдаға салықтың мөлшерлемесі (tax rate).

Кәсіпорынмен моделдеу периодта капитализияланатын пайданың қалдығы:

$$CP_t = \sum_{t=tb}^{t=tf} PRF_t * (1 - TXRT)$$

t жылдың ішіндегі пайда:

$PRF_t = CP_t * RN$,

мұндағы RN – кәсіпорынның капитал пайдасы. Кәсіпорынның параметрі ретінде беріледі, бастапқы деректер.

Компьютерлік үлгі Excel-кестелер-схемалар ретінде ұсынылған, мұнда бір жылға көрсеткіштердің нәтижелерін бейнелейтін есептеу формулалар көрсетілген.

Білім берудің және оқытудың әдістері: Бақылау сұрақтар мен жүргізілген жұмыс туралы әзірленген есеп бойынша ауызша сұрау. Жұмысты өзіндік орындау

Жұмысты орындау реті

Кәсіпорынның даму процесінің және уақыт аралықта бюджетте салық қаражаттарының салымының имитациондық үлгісі орындалады. Уақытша цикл (VBA) Visual Basic for Application бағдарламалау тілімен ұйымдастырылады.

Үлгінің параметрлері, көрсеткіштері және айнымалылары үшін бастапқы деректер.

Бастапқы деретер ретінде сандық көрсеткіштер беріледі: салық мөлшері, үлгілеу аралығы, тиімділік, фирмалардың бастапқы капиталы.

Тәжірибелерді басқару құралдарына экзогендық факторларын автоматты енгізу бағдарлама қосылады және кәсіпорынның капиталының өсуі, бюджетке төлемдерін бейнелеген кестелер мен графиктер кіреді. Жұмыстың бірінші кезеңдерінде тәжірибелерді жоспарлауды және нәтижелерді өңдеуді толық автоматтандыру тиімсіз, себебі студент белсенділікті, шығармашылықты, ізденісті шығармай дайын нәтижелерді алады.

Орындаудың техникасы. Кәсіпорындарға әр түрлі салық мөлшерлемелерді орнату, бюджетке түсілімдерін өлшеу және экономика мен кәсіпорынның даму сипаттамасын беру.

4. Иллюстрациялық материал: Салықтың ұтымды мөлшерлемесі, имитациондық моделдеу. Бизнес кәсіпкерлік-жоспарлар, өнімге жоспар, оңтайландыру технологиясы тақырыбына презентациялық жұмыс

5. Әдебиет:

негізгі:

1. Бралиева Н.Б., Байбулекова Л.А., Тилегенов А.И. Основы информационного менеджмента. - Учебное пособие. Алматы: Экономика, 1998г.
2. Годин В.В. Управление информационными ресурсами. М.: Инфра - М, 1999г.
3. Информационные системы в экономике. - Учебное пособие под ред. Дика В.В. - М.: Финансы и статистика 1996г.

қосымша:

4. Введение в информационный бизнес. под ред. В.П. Тихомирова и А.В. Хорошилова. – М.: Финансы и статистика, 1996.
5. Костров, А.В. Основы информационного менеджмента: Учебное пособие. – М.: Финансы и статистика, 2001.
6. Введение в информационный бизнес/Под ред. В.П. Тихомирова и А.В. Хорошилова. – М.: Финансы и статистика, 2000.

7. Цисарь И.Ф., Нейман В.Г. Компьютерное моделирование экономики. - М.: Диалог - МИФИ, 2002. - 304 с.
8. Карлберг К. Бизнес - анализ с помощью Excel. - М.: Вильямс, 2001г.

6. Бақылау (сұрақтар, тесттер, тапсырмалар және т.б.)

Бірфакторлық имитациондық тәжірибе

Кәсіпорындарын пайдаға салық мөлшерінің TXRT шамасынан бекітілген мерзімінде бюджетке салық түсімдерінің (BD) тәуелділігін зерттеу қажет.

Үлгіні іске қосып, уақыт аралығында кәсіпорындардың және бюджеттердің көрсеткіштер өзгерісін компьютер экранында байқаймыз: пайданың түсулердің өсуі, бюджетке салық бойынша салымдар, кәсіпорынның пайдасының тікелей капитализациясы. Әр түрлі мөлшерлемелерді орнатып, модельдерді әрдайым айналдырамыз.

Студент:

1.

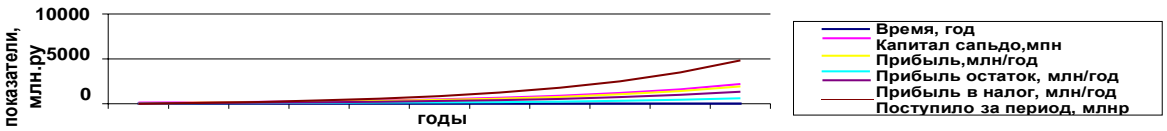

Үлгіні іске қосады. Бағдарлама уақыт аралықтағы көрсеткіштердің өзгеру кестесін шығарады (кесте 11.1) және графиктердің бірін тұрғызады (сурет 11.2). Салық мөлшерлемесін өзгертеді.
2. 1-2 пункттарды қайталайды. Көрсеткіштердің өзгерісін кестелер мен графиктерде байқайды.

1. Кесте 11.1

Уақыт, жыл	0	1	2	3	4	5	6	7	8	9	10
Капитал сальдо,мпн	100	136	185	252	342	465	632	861	1170	1592	2165
Пайда, млн/жыл	0	120	163	222	301	411	558	759	1033	1404	1910
Қалдық пайда, млн/жыл	0	36	49	66	90	123	167	228	310	421	573
Салыққа пайда, млн/жыл	0	84	114	155	211	287	390	532	723	983	1337
Период ішінде түскен, млн теңге	0	84	198	354	564	852	1243	1775	2497	3481	4818

3. Талдау. Бюджетке түсімнің мөлшерлемесі салық өлшемі үлкейген сайын үлкееді, ал кейнен азаяды. Нақты бейнеленген максимум бар, яғни бюджет үшін оптималды салық мөлшерлемесі. Имитация логикалық сөздік үлгісін дұрыс мағынада дәлелдейды және анықтайды: бүгін салықтарда өзіңді еселеп тартып алсаң, онда бизнестің дамуын тоқтатасын және ертеңгісін бюджетке азғана немесе мүлдем ешнәрсе алмайсын.

Сурет 11.2. Әр түрлі салық мөлшерлерінде бюджетке қаражат түсу

4. 2-ші тапсырма. Екіфакторлық имитациондық тәжірибе

Фирманың жұмыс тиімділіктен бюджеттік - ұтымды мөлшерлеменің тәуелділігін зерттеу.

Тиімділік көрсеткіші ретінде рентабельділікті таңдаймыз, яғни салыққа дейінгі таңдайның капиталға қатынасы.

1. Студент фирманың салық мөлшерлемесін и рентабельділіктін параметрін өзгертеді.
2. Үлгіні іске қосады. Бағдарлама үлгілеу мерзімнің аралығында бюджетке түскен қаражаттардың мөлшерін пішін бойынша 11.2 кестегі жазып алады.
3. 1-2 пінктерді қайталайды. бағдарлама кестелік мәліметтер бойынша тәжірибелік графиктерді тұрғызады, 11.3 сурет.

2. Кесте 11.2

Бюджетке салымдардың салық мөлшерінен және фирманың рентабелділігінен байланысы, млн. теңге.

Рентабелділік, %	*Салық мөлшері, %*						
	10%	20%	30%	40%	50%	60%	70%
20	38	70	97	118	136	150	161
40	166	279	352	395	416	420	414
60	530	827'	963	994	960	890	802
80	1453	2121	2302	2205	1966	1675	1384

100	3574	4934	5039	4515	3744	2949	2241
120	8086	10647	10318	8717	6772	4960	3481

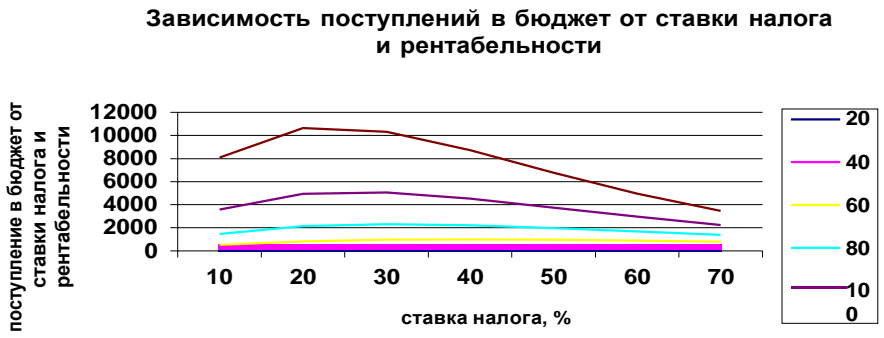

Сурет

11.3. Бюджетке салымдардың салық мөлшерінен және бизнес рентабелділігінен байланысы

Нәтижелерді талдау

Банктің тиімділігі жоғары болған сайын, салықсалудың оптималды мөлшерлемесі анық байқалады. Рентабелділік өскен сайын оптималды мөлшерлеме азаяды, яғни бекітілген шамаға ұмтыла азаяды, біздің суретте жобалап 1 ден 23 %ке дейін.

Оптималды мөлшерлеменің қозғалысы кестеде айқын көрінеді, мұнда бюджетке максималдық түсімдері шеңбермен қоршалған.

Басқарушы шешімдердің мүмкіндіктері

Имитация нәтижелерді талдауы корпорациялардың жоғарғы пайдаларымен озық салықсалудағы елдері үшін күтпеген болады: рентабелділік жоғары болған сайын бюджетке салық мөлшерлемесін азайту тиімдірек болады. Төменгі рентабелділікпен фирмаларды жоғарғы салықтармен салықсалу орынды болады. Зауыт - тиімсіз жабдықтарды бракка жатқызады, ал шаруа өнімсіз малдың көзін құртады. Әлбетте, еген шығымы піспей жатып жиналмайды, сондықтан жас фирмаларға жеңілдікті мерзім берілу қажет.

Жұмыстың кеңейюі: басқа факторлардан мөлшерлеменің тәуелділігін байқауға болады: жоспарлаудың көкжиегі, банктің бастапқы капиталы, капиталберілісі және т.б.

I. НҰСҚА №1

Уақыт, жыл	0	1	2	3	4	5	6	7	8	9	10
Капитал сальдо, мпн	105	138	195	262	342	465	632	861	1170	1592	2165
Пайда,млн/жыл	0	200	163	252	301	411	558	759	1033	1404	1910
Қалдық пайда, млн/жыл	0	35	49	68	90	123	167	228	310	421	573
Салыққа пайда, млн/жыл	0	84	114	135	211	287	390	532	723	983	1337
Бір периода түскен, млнр	0	90	198	394	564	852	1243	1775	2497	3481	4818

Рентабелділігі, %	*Салық мөлшері, %*						
	10%	20%	30%	40%	50%	60%	70%
20	38	70	97	118	136	150	161
40	166	279	352	395	416	420	714
60	530	827'	963	994	960	890	802
80	1653	2121	2302	2205	1966	1675	1384
100	3574	4934	5055	4515	5744	2949	2241
120	8086	10647	10318	8717	6772	4960	3481

II. НҰСКА №2

Уақыт, жыл	0	1	2	3	4	5	6	7	8	9	10
Капитал сальдо, мпн	105	125	156	262	342	465	632	861	1170	1592	2165
Пайда,млн/жыл	0	200	163	252	301	411	567	759	1033	1404	456

Қалдық пайда, млн/жыл	0	35	49	68	90	123	167	228	310	421	573
Салыққа пайда, млн/жыл	0	84	125	136	256	287	390	532	723	983	1337
Бір периода түскен, млнр	0	90	125	255	289	852	1243	1775	2497	3481	4818

Рентабелділігі, %	*Салық мөлшері, %*						
	10%	20%	30%	40%	50%	60%	70%
20	38	70	97	118	136	150	161
40	166	279	650	395	416	420	714
60	530	827'	963	994	960	890	802
80	165[illegible]	2121	2302	3205	2966	1675	1384
100	3574	4934	5055	4515	5744	2949	3241
120	8086	10647	10318	8717	6772	4960	3481

III. НҰСКА №3

Уақыт, жыл	0	1	2	3	4	5	6	7	8	9	10
Капитал сальдо, мпн	105	138	195	262	342	685	632	861	1170	1592	2165
Пайда,млн/жыл	0	200	163	252	301	411	558	698	1033	1404	1910
Қалдық пайда, млн/жыл	0	35	49	68	90	123	167	228	310	421	573
Салыққа пайда, млн/жыл	0	84	114	125	211	287	390	532	723	983	1337
Бір периода түскен, млнр	0	90	198	394	564	852	1243	1775	2497	3481	4818

Рентабелділігі, %	*Салық мөлшері, %*						
	10%	20%	30%	40%	50%	60%	70%
20	38	70	97	118	136	150	161
40	166	279	352	395	416	420	714
60	530	827'	963	654	960	890	802
80	165[illegible]	2121	2302	2205	1966	1675	1384
100	3574	4934	5055	4515	5744	2949	2241
120	8086	10647	10318	8717	6772	4960	3481

IV. НҰСКА №4

Уақыт, жыл	0	1	2	3	4	5	6	7	8	9	10
Капитал сальдо, мпн	105	200	195	262	342	465	632	861	2000	1592	2165
Пайда,млн/жыл	0	200	163	252	301	411	558	759	1033	1404	1910
Қалдық пайда, млн/жыл	0	35	49	68	90	123	167	228	310	421	573
Салыққа пайда, млн/жыл	0	84	114	135	211	287	390	532	723	983	1337
Бір периода түскен, млнр	0	90	198	394	564	852	1243	1775	2497	3481	4818

Рентабелділігі, %	*Салық мөлшері, %*						
	10%	20%	30%	40%	50%	60%	70%
20	38	70	97	118	136	150	161
40	166	279	352	256	416	420	714
60	530	827'	963	994	960	890	802
80	165[illegible]	2121	3255	2205	1966	1675	1384
100	3574	4934	5055	4515	5744	2949	2241
120	8086	14547	10318	8717	6772	4960	3481

V. НҰСКА №5

Уақыт, жыл	0	1	2	3	4	5	6	7	8	9	10
Капитал сальдо, мпн	105	138	195	262	342	465	700	861	1170	1592	2165

Пайда,млн/жыл	0	200	163	252	301	411	558	759	1033	1404	1910
Қалдық пайда, млн/жыл	0	35	49	68	90	123	167	228	310	421	573
Салыққа пайда, млн/жыл	0	84	114	135	211	287	390	532	723	983	1337
Бір периода түскен, млнр	0	90	198	394	564	852	1523	1775	2497	3481	4818

Рентабелділігі, %	*Салық мөлшері, %*						
	10%	20%	30%	40%	50%	60%	70%
20	38	70	97	118	136	150	161
40	166	300	352	395	416	420	714
60	530	827'	963	994	960	890	802
80	165:	2121	2302	2205	1966	1675	1384
100	3574	4934	5055	4515	5744	4000	2241
120	8086	10647	10318	8717	6772	4960	3481

VI. НҰСҚА №6

Уақыт, жыл	0	1	2	3	4	5	6	7	8	9	10
Капитал сапьдо, мпн	105	138	195	262	342	465	632	861	1170	1592	2165
Пайда,млн/жыл	0	200	163	252	301	500	558	759	1033	1404	1910
Қалдық пайда, млн/жыл	0	35	49	68	90	123	167	228	310	421	573
Салыққа пайда, млн/жыл	0	84	114	135	211	287	345	532	723	983	1337
Бір периода түскен, млнр	0	90	198	394	564	852	1243	1775	2497	3481	4818

Рентабелділігі, %	*Салық мөлшері, %*						
	10%	20%	30%	40%	50%	60%	70%
20	38	70	97	118	136	150	161
40	166	279	352	395	416	420	714
60	530	827'	963	994	960	890	802
80	165:	2121	3000	2205	1966	1675	1384
100	3574	4934	5055	4515	5744	2949	2241
120	8086	10647	10318	8717	6772	4960	3481

VII. НҰСҚА №7

Уақыт, жыл	0	1	2	3	4	5	6	7	8	9	10
Капитал сапьдо, мпн	105	138	195	262	342	465	632	861	1170	1592	2165
Пайда,млн/жыл	0	200	163	252	301	411	558	759	1033	1404	1910
Қалдық пайда, млн/жыл	0	35	49	70	90	123	167	228	310	421	573
Салыққа пайда, млн/жыл	0	84	114	135	211	287	390	532	956	983	1337
Бір периода түскен, млнр	0	90	198	394	564	852	1243	1775	2497	3481	4818

Рентабелділігі, %	*Салық мөлшері, %*						
	10%	20%	30%	40%	50%	60%	70%
20	38	70	97	118	136	150	161
40	166	279	352	395	416	420	714
60	530	827'	963	650	960	890	802
80	165:	3000	2302	2205	1966	1675	1384
100	3574	4934	5055	4515	5744	2949	2241
120	8086	10647	10318	8717	6772	4960	3481

VIII. НҰСКА №8

Уақыт, жыл	0	1	2	3	4	5	6	7	8	9	10
Капитал сальдо, мпн	105	138	195	262	342	465	632	861	1170	1592	2165
Пайда,млн/жыл	0	200	163	252	301	500	558	759	1033	1404	1910
Қалдық пайда, млн/жыл	0	35	49	68	90	123	167	228	310	421	573
Салыққа пайда, млн/жыл	0	84	114	135	211	287	390	532	723	983	1337
Бір периода түскен, млнр	0	90	198	394	564	852	1243	1775	2497	3481	4818

Рентабелділігі, %	*Салық мөлшері, %*						
	10%	20%	30%	40%	50%	60%	70%
20	38	70	97	118	136	150	161
40	166	279	352	395	416	420	714
60	530	827'	963	1000	960	890	802
80	165:	2121	2302	2205	1966	1675	1384
100	3574	4934	5055	4515	5744	2949	2241
120	8086	10647	10318	8717	6772	4960	3481

IX. НҰСКА №9

Уақыт, жыл	0	1	2	3	4	5	6	7	8	9	10
Капитал сальдо, мпн	105	138	195	262	342	465	632	861	1170	1592	2165
Пайда,млн/жыл	0	200	163	252	400	411	558	759	1033	1404	1910
Қалдық пайда, млн/жыл	0	35	49	68	90	123	167	228	310	421	573
Салыққа пайда, млн/жыл	0	84	114	135	211	287	390	532	723	983	1337
Бір периода түскен, млнр	0	90	198	394	564	852	1243	1775	2497	3481	4818

Рентабелділігі, %	*Салық мөлшері, %*						
	10%	20%	30%	40%	50%	60%	70%
20	38	70	97	118	136	150	161
40	166	279	352	395	416	420	714
60	530	827'	963	2000	960	890	802
80	165:	2121	2302	2205	1966	1675	1384
100	3574	4934	5055	4515	5744	2949	2241
120	8086	10647	10318	8717	6772	4960	3481

X. НҰСКА №10

Уақыт, жыл	0	1	2	3	4	5	6	7	8	9	10
Капитал сальдо, мпн	105	138	195	262	342	465	632	861	1170	1592	2165
Пайда,млн/жыл	0	200	163	252	301	411	558	759	1033	1404	1910
Қалдық пайда, млн/жыл	0	35	49	78	90	123	167	228	310	421	573
Салыққа пайда, млн/жыл	0	84	114	135	211	287	390	532	723	983	1337
Бір периода түскен, млнр	0	90	198	394	564	852	1243	1775	2497	3481	4818

Рентабелділігі, %	*Салық мөлшері, %*						
	10%	20%	30%	40%	50%	60%	70%
20	38	70	97	118	136	150	161
40	166	279	352	395	416	420	714
60	530	827'	1000	994	960	890	802
80	165:	2121	2302	2205	1966	1675	1384
100	3574	4934	5055	4515	5744	2949	2241
120	8086	10647	10318	8717	6772	4960	3481

XI. НҰСКА №11

Уақыт, жыл	0	1	2	3	4	5	6	7	8	9	10
Капитал сальдо, мпн	102	138	195	262	342	465	632	861	1170	1592	2165
Пайда,млн/жыл	0	200	163	252	301	411	558	759	1033	1404	1910
Қалдық пайда, млн/жыл	0	35	49	68	90	123	167	228	310	421	573
Салыққа пайда, млн/жыл	0	84	114	505	211	287	390	532	723	983	1337
Бір периода түскен, млнр	0	90	198	394	564	852	1243	1775	2497	3481	4818

Рентабелділігі, %	*Салық мөлшері, %*						
	10%	20%	30%	40%	50%	60%	70%
20	50	70	97	118	136	150	161
40	166	279	352	395	416	420	714
60	530	827'	963	994	960	890	802
80	165[illegible]	2121	5000	2205	2000	1675	1384
100	3574	4934	5055	4515	5744	2949	2241
120	8086	10647	10318	8717	6772	4960	3481

XII. НҰСКА №12

Уақыт, жыл	0	1	2	3	4	5	6	7	8	9	10
Капитал сальдо, мпн	120	138	195	262	342	465	632	861	1170	1592	2165
Пайда,млн/жыл	0	200	163	252	301	411	558	759	1033	1404	1910
Қалдық пайда, млн/жыл	0	35	49	68	90	123	167	228	310	421	573
Салыққа пайда, млн/жыл	0	84	114	135	211	287	390	532	723	983	1337
Бір периода түскен, млнр	0	90	198	394	564	852	1243	1775	2497	3481	4818

Рентабелділігі, %	*Салық мөлшері, %*						
	10%	20%	30%	40%	50%	60%	70%
20	45	70	97	118	136	150	161
40	166	279	352	395	416	420	714
60	530	827'	963	994	960	890	802
80	167[illegible]	2121	2302	2205	1966	1675	1384
100	3574	4934	5055	4515	5744	2949	2241
120	8086	10647	10318	8717	6772	4960	3481

XIII. НҰСКА №13

Уақыт, жыл	0	1	2	3	4	5	6	7	8	9	10
Капитал сальдо, мпн	150	138	195	262	342	465	632	861	1170	1592	2165
Пайда,млн/жыл	0	200	163	252	301	411	558	759	1033	1404	1910
Қалдық пайда, млн/жыл	0	35	49	68	90	123	167	228	310	421	573
Салыққа пайда, млн/жыл	0	84	114	135	211	287	390	532	723	983	1337
Бір периода түскен, млнр	0	90	198	394	564	852	1243	1775	2497	3481	4818

Рентабелділігі, %	*Салық мөлшері, %*						
	10%	20%	30%	40%	50%	60%	70%
20	42	70	97	118	136	150	161
40	166	279	352	395	416	420	714
60	530	827'	963	994	960	890	802
80	165[illegible]	2121	2302	2205	1966	1675	1384
100	3574	4934	5055	4515	5744	2949	2241
120	8086	10647	10318	8717	6772	4960	3481

XIV. НҰСКА №14

Уақыт, жыл	0	1	2	3	4	5	6	7	8	9	10
Капитал сальдо, мпн	45	138	195	262	342	465	632	861	1170	1592	2165
Пайда,млн/жыл	0	200	163	252	301	411	558	759	1033	1404	1910
Қалдық пайда, млн/жыл	0	35	49	68	90	123	167	228	310	421	573
Салыққа пайда, млн/жыл	0	84	114	135	211	287	390	532	723	983	1337
Бір периода түскен, млнр	0	90	198	394	564	852	1243	1775	2497	3481	4818

Рентабелділігі, %	*Салық мөлшері, %*						
	10%	20%	30%	40%	50%	60%	70%
20	35	70	97	118	136	150	161
40	166	279	352	395	416	420	714
60	530	827'	963	994	960	890	802
80	165:	2121	2302	2205	1966	1675	1384
100	4000	4934	5055	4515	5744	2949	2241
120	8086	10647	10318	8717	6772	4960	3481

XV. НҰСКА №15

Уақыт, жыл	0	1	2	3	4	5	6	7	8	9	10
Капитал сальдо, мпн	56	138	195	262	342	465	632	861	1170	1592	2165
Пайда,млн/жыл	0	200	163	252	301	411	558	759	1033	1404	1910
Қалдық пайда, млн/жыл	0	35	49	68	90	123	167	228	310	421	573
Салыққа пайда, млн/жыл	0	84	114	135	211	287	390	532	723	983	1337
Бір периода түскен, млнр	0	90	198	394	564	852	1243	1775	2497	3481	4818

Рентабелділігі, %	*Салық мөлшері, %*						
	10%	20%	30%	40%	50%	60%	70%
20	56	70	97	118	136	150	161
40	166	279	352	395	416	420	714
60	530	827'	963	994	960	890	802
80	165:	2121	2302	2205	1966	1675	1384
100	3574	4934	5055	4515	5744	2949	2241
120	8086	10647	10318	8717	6772	4960	3481

XVI. НҰСКА №16

Уақыт, жыл	0	1	2	3	4	5	6	7	8	9	10
Капитал сальдо, мпн	45	138	195	262	342	465	632	861	1170	1592	2165
Пайда,млн/жыл	0	200	163	252	301	411	558	759	1033	1404	1910
Қалдық пайда, млн/жыл	0	35	49	68	90	123	167	228	310	421	573
Салыққа пайда, млн/жыл	0	84	114	135	211	287	390	532	723	983	1337
Бір периода түскен, млнр	0	90	198	394	564	852	1243	1775	2497	3481	4818

Рентабелділігі, %	*Салық мөлшері, %*						
	10%	20%	30%	40%	50%	60%	70%
20	68	70	97	118	136	150	161
40	166	279	352	395	416	420	714
60	530	827'	963	1200	960	890	802
80	165:	2121	2302	2205	1966	1675	1384
100	3574	4934	5055	4515	5744	2949	2241
120	8086	10647	10318	8717	6772	4960	3481

XVII. НҰСКА №17

Уақыт, жыл	0	1	2	3	4	5	6	7	8	9	10
Капитал сапьдо, мпн	86	138	195	262	342	465	632	861	1170	1592	2165
Пайда,млн/жыл	0	200	163	252	301	411	558	759	1033	1404	1910
Қалдық пайда, млн/жыл	0	35	49	68	90	123	167	228	310	421	573
Салыққа пайда, млн/жыл	0	84	114	135	211	287	390	532	723	983	1337
Бір периода түскен, млнр	0	90	198	394	564	852	1243	1775	2497	3481	4818

Рентабелділігі, %	*Салық мөлшері, %*						
	10%	20%	30%	40%	50%	60%	70%
20	25	70	97	118	136	150	161
40	166	279	352	395	416	420	714
60	530	827'	963	994	960	890	802
80	165:	2121	2302	2205	1966	1675	1384
100	3574	4934	5055	4515	5744	2949	2241
120	8086	10647	10318	8717	6772	4960	3481

XVIII. НҰСКА №18

Уақыт, жыл	0	1	2	3	4	5	6	7	8	9	10
Капитал сапьдо, мпн	75	138	195	262	342	465	632	861	1170	1592	2165
Пайда,млн/жыл	0	200	163	252	301	411	558	759	1033	1404	1910
Қалдық пайда, млн/жыл	0	35	49	68	90	123	167	228	310	421	573
Салыққа пайда, млн/жыл	0	84	114	135	211	287	390	532	723	983	1337
Бір периода түскен, млнр	0	90	198	394	564	852	1243	1775	2497	3481	4818

Рентабелділігі, %	*Салық мөлшері, %*						
	10%	20%	30%	40%	50%	60%	70%
20	29	70	97	118	136	150	161
40	166	279	352	395	416	420	714
60	530	827'	963	994	960	890	802
80	165:	2121	2302	2205	1966	1675	1384
100	3574	4934	5055	4515	5744	2949	2241
120	8086	10647	10318	8717	6772	4960	3481

Бақылау сұрақтары

1. Салық мөлшерлерінің жобалауы неліктен актуалды мәселе?
2. Жұмыстың мақсатын тұжырымдау.
3. Мәселеллік жағдайдың объекті мен функцияларын атап шығыңыз.
4. Жүйеде ағындардың және объектілердің график түрінде үлгісін сызыңыз.
5. Жүйенің көрсеткіштерін есептеудің кестелік үлгісін сызыңыз.
6. Бюджетке салық түсімдерінің формуласын түсіндіріңіз.
7. Кәсіпорынның пайдасын есептеу формуласын түсіндіріңіз.
8. Кәсіпорынның капиталын есептеу формуласын түсіндіріңіз.
9. Компьютер үлгісінің элементтерінің функциялары мен құрылымы туралы әңгімелеу.
10. Міндеттің шешімінің имитациондық әдісін түсіндіріңіз.
11. Үлгінің параметрлері, көрсеткіштері және айнымалылары үшін бастапқы мәліметтерді атап шығыңыз.
12. Нәтижелерді бейнелеу және тәжірибені басқару құралдарын атап шығыңыз.
13. Пайдаға салық мөлшерлеме өзгерісінің бюджетке түсімдерден тәуелділігін графикалық түрде түсіндіріңіз.
14. Әр түрлі тиімділіктегі кәсіпорындары үшін оптималды салық мөлшерлемесінің өзгерісінің графиктерін түсіндіріңіз.
15. Сіз кәсіпорындар үшін пайдаға қандай салық мөлшерлемелерді орнататын едіңіз?

1.Тақырып 10: Қызметкерлердің құрамының жоспарлауы, бүтін санды бағдарламалау, банк бөлімнің штаты. Жарнамаға шығынның ұтымды жоспары

2. Мақсаты: Әркелкі белгілі күнтізбелік қызмет көрсету сұранысы үшін тұрақты штаттық бригадаларды оптималды жоспарлауды үйрену, сонда әр қызметкеріне екі демалыс күндерін барлық қызметкерлер құрамы мен еңбекақысын минимизацияуды қамтамасыз ету қажет.

3. Дәріс тезистері

Барлық қызметкерлердің жалақысы бірдей деп қабылданған. Әр бригадаға тұрақты қызметкерлердің қажетті санын анықтау керек. Сонда олардың жалақылары тең болған жағдайда, қызметкерлердің ең аз санында, жалақыға кеткен шығындардың минималды болғанда жұмысқа сұраныс қанағаттандырылады.

Ескерту. Excel құжаттамада міндет дұрыс емес көрсетілген. Ол қызметкерлердің бос еместігін күнтізбелік жоспарлау міндеті түрінде тұжырымдалады. Шын мәнінде бригадалардың жұмыс істеу күнтізбесі жұмыспен қамту матрицасы түрінде беріледі. Әр бригадада адам санын анықтау керек.

1-ші тапсырма. Ұтымды жоспарды қолымен іздеу

Студенттерге бригадада қызметкерлердің санның оптималды жоспарын жасау ұсынылады. Қызметкерлердің саны графада (D7:D13 аралық) мәліметтерді өзгертіп, еңбекақының күндізгі ең төменгі қорын алу қажет (D20 ұйяшық). Күн сайынғы қызметкерлірдің санның қажетті саннан аспауын келесі F19:L19 аралықта бақылансын. Ол аптаның әр күнінде оң болуы тиісті.

2-

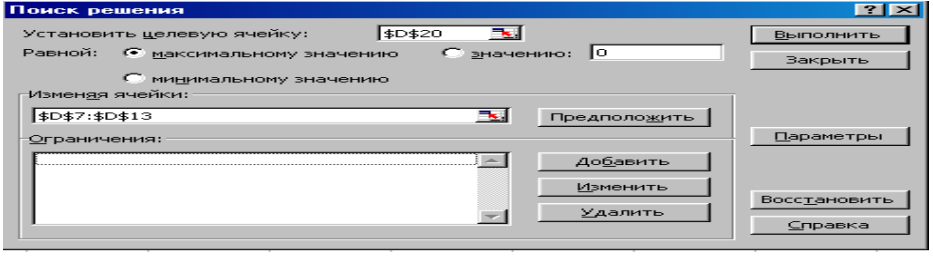

ші тапсырма. Ұтымды жоспарды компьютермен іздеу

Мәзірден Сервис>Поиск решения бұйрығын шақырыңыз. 13.1 суретте көрсетілгендей оптимизатордың диалогтік терезе пайда болады.

Сурет 13.1. Қызметкерлер құрамының жоспарлау міндеттің координаталық - математикалық үлгісімен шешімнің ізденісі диалогтік терезе

Үлгіні реттеу (оптимизатор үшін математикалық есептің қойылуы)

Поиск решения диалогтік терезеге, мақсаттық ұйяшыққа күндізгі еңбекақының қорының адресін D20 енгіземіз. Ұйяшықтарды өзгерту өріске ізделіп отырған бригадалардағы қызметкерлердің санның жоспардың адресын D7:D13 аралықта енгіземіз. Шектеу өріске шарттарды 3 жолға енгіземіз, олар біздің міндеттің ықтималды шешімдердің облысын шектеп қояды.

Біз адамгершіліктіміз және адамдарды бөлікке үзбейміз. Бригадалардағы қызметкерлер мүлдем сау бола алмасада, олар міндетті түрде бүтін болуы қажет. Бұл бірінші шек қоятын теңдікпен беріледі D7: D13 = бүтін сан.

Екінші шектеуді жақсы кадрлық менеджер орындайды - ол жаман қызметкерлерді жұмысқа қабылдамайды, тек қана жақсы қызметкерлерді. Бригадалардағы адамдарын саны теріс сан бола алмайды: D7:D13>=0.

Үшінші теңсіздік қызмет көрсетуге 100 % кепілдік береді. Қызметкерлерді жоспарлы саны қажетті қызметкерлердің санынан аспау керек: F15:L15>=F17:L17.

13.2 кестеді үлгінің параметрлердің жинағы келтірілген.

1. Кесте 13.2

Міндеттің параметрі	Ұйяшықтар	Ескертулер
Нәтиже	D20	Мақсаты – еңбек ақысына шығындарды минимизациялау
Өзгертілетің мәндер	07:013	Топтағы қызметкерлердің саны
Шектеулер	D7:D13>=0	Топтағы қызметкерлердің саны теріс сан болмау керек
	07:013=Бүтін	Топтағы қызметкерлердің саны бүтін болуы керек
	F15:L15>=F17;L17	Күнделікті бос емес қызметкерлердің саны күнділікті қажетті саннан аз болмау тиісті
График нұсқалары	7- 13 жолдар	1 дегеніміз – осы топ осы күні жұмыс істейді

Үлгіні реттеуден кейін және алгоритмнің параметрлерін орнатып болған соң Поиск решения терезеде Выполнить батырмасын басамыз. Оптималды шешім сол секундта пайда болады. Студенттер оңтайландырудың математикалық әдістерінің пайдалы сабағын алып шықты.

1 кестеде бағдарламамен анықталған оптималды шешім берілген. Ең кіші еңбекақысы қорымен бригадалардың жинақталуы алынған. Барлық шектеулер қанағаттандырылған.

Параметрлердің диалогтік терезесінде сызықтық үлгіні таңдау арқылы нәтижелерді алу тездетіледі.

Студенттерге келесі тәжірибелердің топтамасын өткізу ұсынылады. Бірнеше рет оңтайландыруды орындалсын, анықталған шешім әрдайым сақталынсын. Штатта қызметкерлерді жалпы минималды саны өзгеріссіз қалады, бірақ бригадалардың құрамы бойынша жоспар әр тәжірибеде әр түрлі болады.

3-

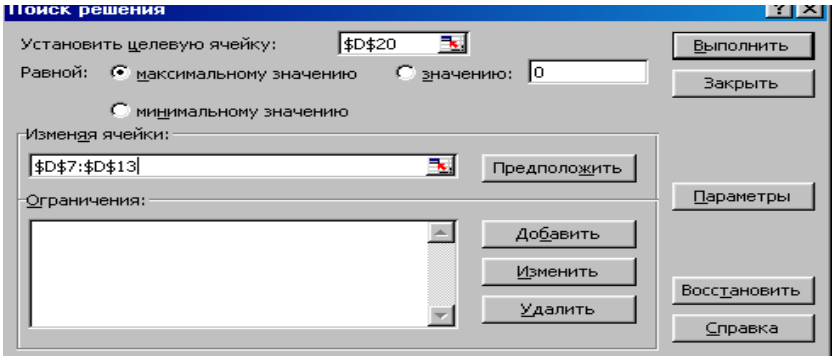

ші тапсырма. Шектеулерді үлкейтіп, құқықтарды кеңейту

1 кестеде қызметкерлердің бригадалардағы оптималды саны жетінші және алтыншы бригадаларда нольге тең, яғни демалыс күндермен (сенбі, жексенбі) бригадалар жоқ. Бұл қызметкерлер құрамын қанағаттандырмайды. Қызметкерлердің санын ұстап қалу үшін, фирма қызметкерлердің алдынан шығуға мәжбүр болды, тіпті еңбекақының қорының үлкейту есебінен де шығар.

Қызметкерлердің демалыстарға құқықтарын кеңейту үшін, қызметкерлердің менеджері кәсіподақпен келсім бойынша үлгіге қосымша шектеулерді енгізу қажет. Олар келіскен: сенбі-жексенбі демалыс күндерімен топта төрт адамнан жеткілікті болады. Осы жағдайда адамдарды период сайын басқа бригадалардан жексенбілік бригадаларға мемлекетаралық демалыстарды алу үшін аударып тұрады. Қызметкерлердің құқықтарын кеңейту бойынша қосымша шектеулерді бағдарламаға енгіземіз.

Мәзірден Сервис>Поиск решения бұйрықты шақырамыз. Оптимизатордың диалогтік терезесі пайда болады, 13.2 сурет.

Сурет 13.2. Қызметкерлер құрамының жоспарлау міндеттің координаталық - математикалық үлгісімен шешімнің ізденістің диалогтік терезесі

Добавить ограничения батырманы басамыз және жетінші бригада үшін D13 >= 4 шектеуді енгіземіз, яғни сенбі – жексенбілік бригадада штат бойынша кемінде төрт адам болуы керек.

Поиск решения терезеден Выполнить батырмасын басамыз. Сол сәтте шешім пайда болады, 13.3 кесте.

I. Кесте 13.3

	A	B	C	D	E	F	G	H	I	J	K	L
5	(i) бригада номері	Бригаданың демалыс күндері		Қызметкерлердің саны		Жк	Дс	Сс	Ср	Бс	Жм	Сн
6				Xi=?			Дни (j) работы бригад C_{ij} = 1					
7	1	Жексенбі, дүйсенбі		0		0	0	1	1	1	1	1
8	2	Дүйсенбі, сейсенбі		11		1	0	0	1	1	1	1
9	3	Сейсенбі, сәрсенбі		4		1	1	0	0	1	1	1
10	4	Сәрсенбі, бейсінбі		0		1	1	1	0	0	1	1
11	5	Бейсінбі, жұма		9		1	1	1	1	0	0	1
12	6	Жұма, сенбі		0		1	1	1	1	1	0	0
13	7	сенбі, жексенбі		4		0	1	1	1	1	1	0
14						Күніне жоспарланған қызметкерлердің саны X_j=?						
15	Барлық тұрақты қызметкерлер			28		22	17	13	14	19	19	25
16						Күнделікті қызметкерлерге сұраныс B_j						
17						22	17	13	14	15	18	24
18							Сұраныстан асу:					
19	Дневная оплата работника:			40 р		2	0	0	10	4	1	0
20	Дневной фонд зарплаты:			1120 р		Белгіленуі:			- берілген		- табу	

Қызметкерлер құрамының жоспарлы саны 25 тен 28 ге дейін, күндізгі еңбекақының қоры 1 000 нан 1 120 сомға дейін өсті.

Әдеттегідей қаражаттар қозғалыстардың жоспар - болжауы кесте түрінде әзірленеді. Excel бағдарламасында жоспарлауды әзірлеу нұсқасы 14.1 кестеде келтірілген.

Кестенің ізделіп отырған көрсеткіштері жаппай шеңбермен қоршалған. Бұл өндірістік пайда және жарнамаға шығындар. Біз жоспарлаудың алдында жарнамаға шығын көлемін өзгерте отырып, ең жақсы пайданы аламыз. Бастапқы мәндер пунктир

сызықтармен қоршалған. Бұл сату көлемдерінің мерзімді өзгерісін коэффициенті, сауда қызметкерлер құрамына шығындар, бұйымның өзіндік құны және бағасы.

Кесте 14.1

	A	*B*
2		1 квартал
3	Сезондық	0,9
5	Сатулардың саны, дана.	
6	Сатылғаннан түскен пайда	4465
7	Өзіндік құны	178605
8	Пайда	111628 66977
10	Сауда қызметкерлері	8000
11	Жарнама	17093
12	Жанама шығындар	26791
13	Қосынды шығындар	51884
15	Пайда	15093
16	Пайда нормасы	8%
18 19	Бұйымның бағасы Бұйымның өзіндік құны	40 25

4. Иллюстрациялық материал:Қызметкерлердің құрамының жоспарлауы, бүтін санды бағдарламалау, банк бөлімнің штаты. Жарнамаға шығынның ұтымды жоспары тақырыбына презентациялық жұмыс

5.Әдебиет:

негізгі:

1. Бралиева Н.Б., Байбулекова Л.А., Тилегенов А.И. Основы информационного менеджмента. - Учебное пособие. Алматы: Экономика, 1998г.
2. Годин В.В. Управление информационными ресурсами. М.: Инфра - М, 1999г.
3. Информационные системы в экономике. - Учебное пособие под ред. Дика В.В. - М.: Финансы и статистика 1996г.

қосымша:

4. Введение в информационный бизнес. под ред. В.П. Тихомирова и А.В. Хорошилова. – М.: Финансы и статистика, 1996.
5. Костров, А.В. Основы информационного менеджмента: Учебное пособие. – М.: Финансы и статистика, 2001.
6. Введение в информационный бизнес/Под ред. В.П. Тихомирова и А.В. Хорошилова. – М.: Финансы и статистика, 2000.
7. Цисарь И.Ф., Нейман В.Г. Компьютерное моделирование экономики. - М.: Диалог - МИФИ, 2002. - 304 с.
8. Карлберг К. Бизнес - анализ с помощью Excel. - М.: Вильямс, 2001г.

6.Бақылау (сұрақтар, тесттер, тапсырмалар және т.б.)

1. Әркелкі күнтізбелік сұраныста қызметкерлер құрамының санын жоспарлауы неліктен актуалды мәселе болып келеді?
2. Жұмыстың мақсатын тұжырымда.
3. Проблемалық жүйенің объектілерін ата.
4. Жоспарлы кестенің құрылымын түсіндір.
5. Үлгінің бастапқы көрсеткіштерін ата.